СЕРИЯ "МАТЕМАТИКА"

СЧЁТ

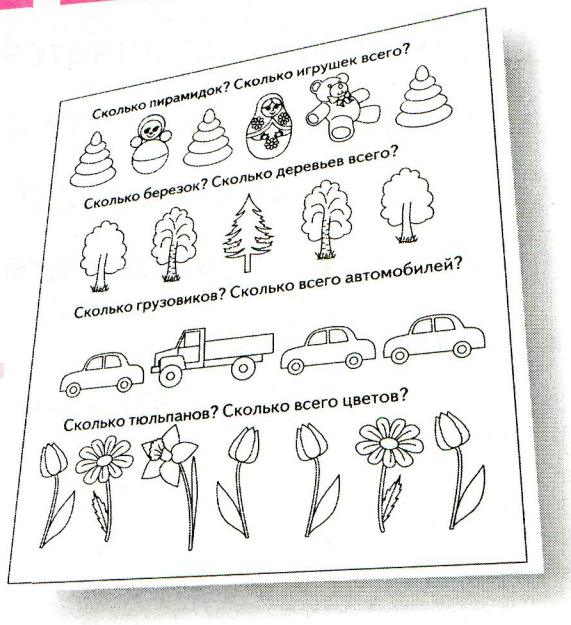

Уважаемые взрослые!

Как вызвать у ребенка - дошкольника интерес к математике?

В этом вам помогут книжки нашей математической серии.

Выполняя задания, ребенок освоит количественный и порядковый счет в пределах десяти, научится соотносить цифру и количество предметов.

Если малыш затрудняется, обязательно объясните задание ещё раз, помогите в выполнении.

Хорошо, если вы сможете закрепить полученные знания и на дополнительных занятиях и в повседневной жизни.

Желаем удачи!

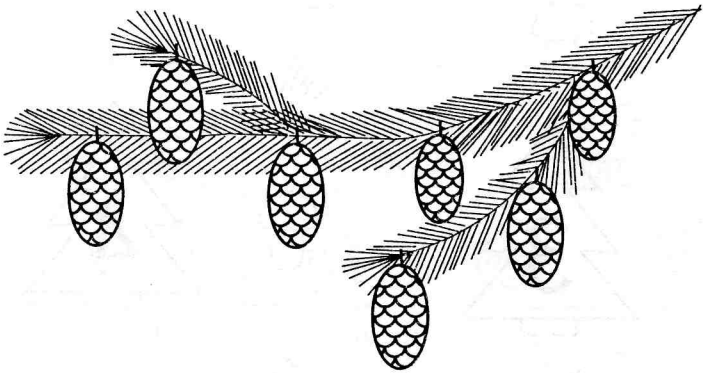

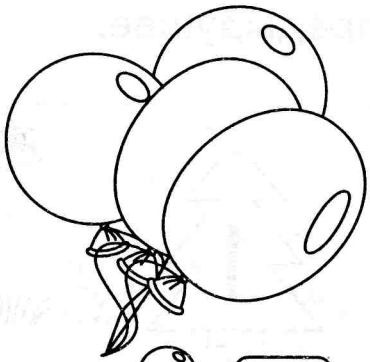

Сколько предметов в каждой группе? Напиши.

Сколько ? ☐

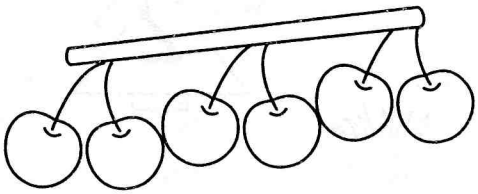

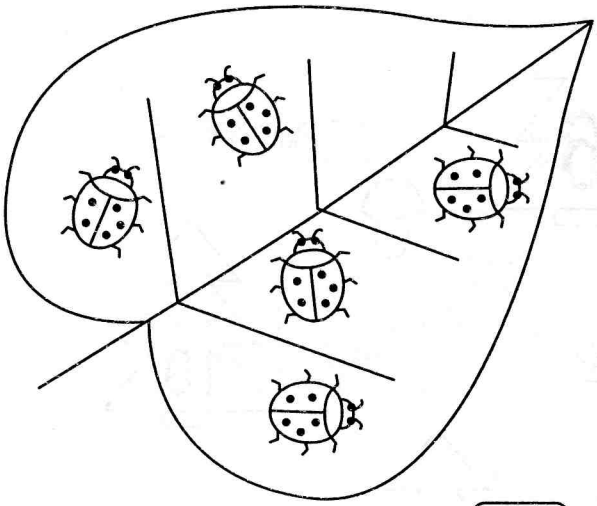

Сколько ? ☐

Сколько ? ☐

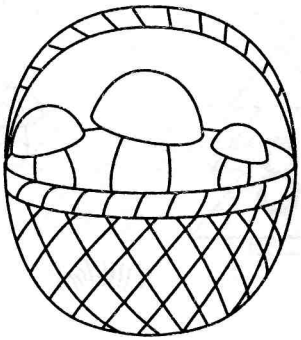

Сколько ? ☐

Сколько ? ☐

Проведи стрелки к числу большему, чем предыдущее.

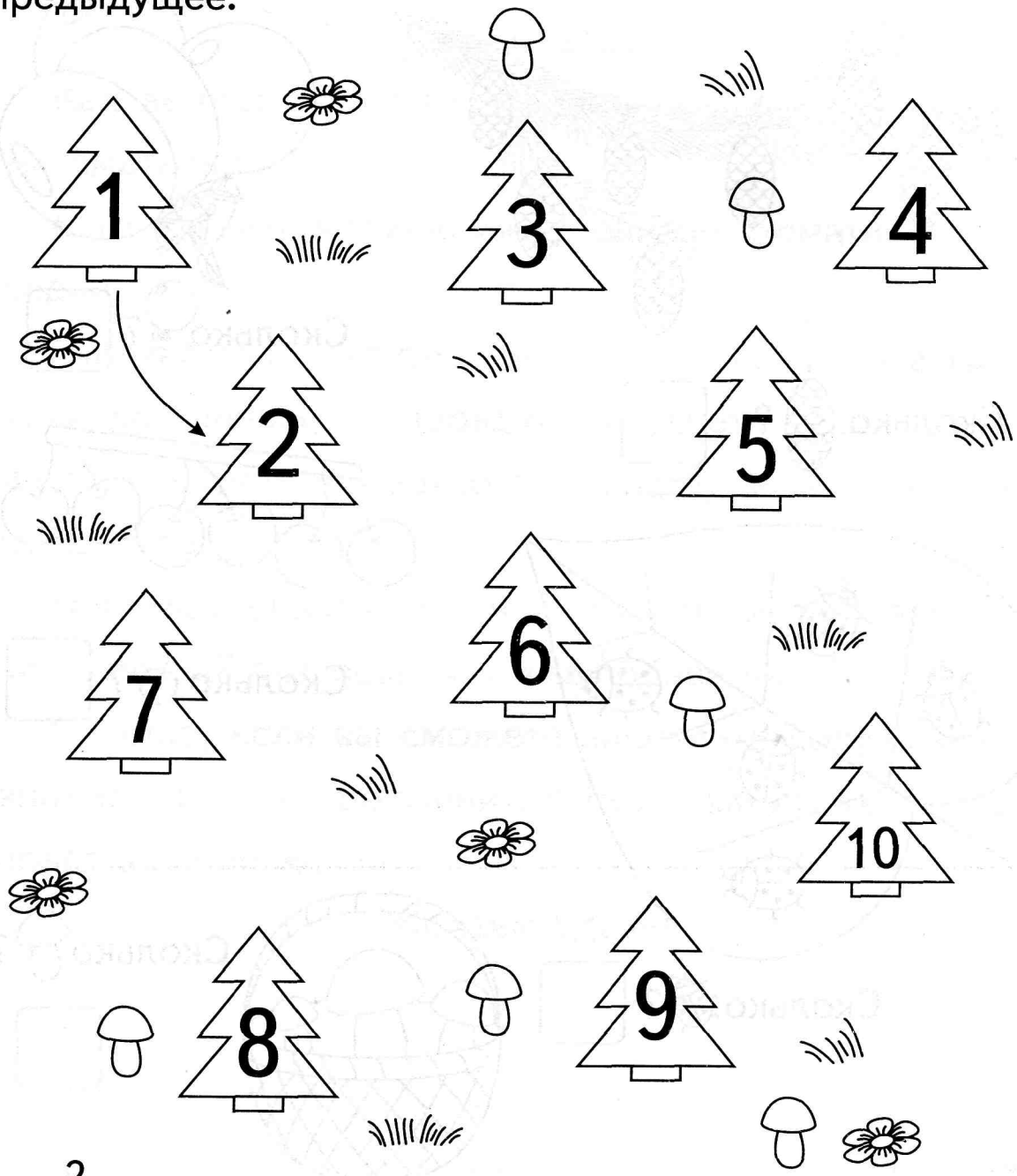

Раскрась в каждом ряду столько предметов, сколько обозначено цифрой.

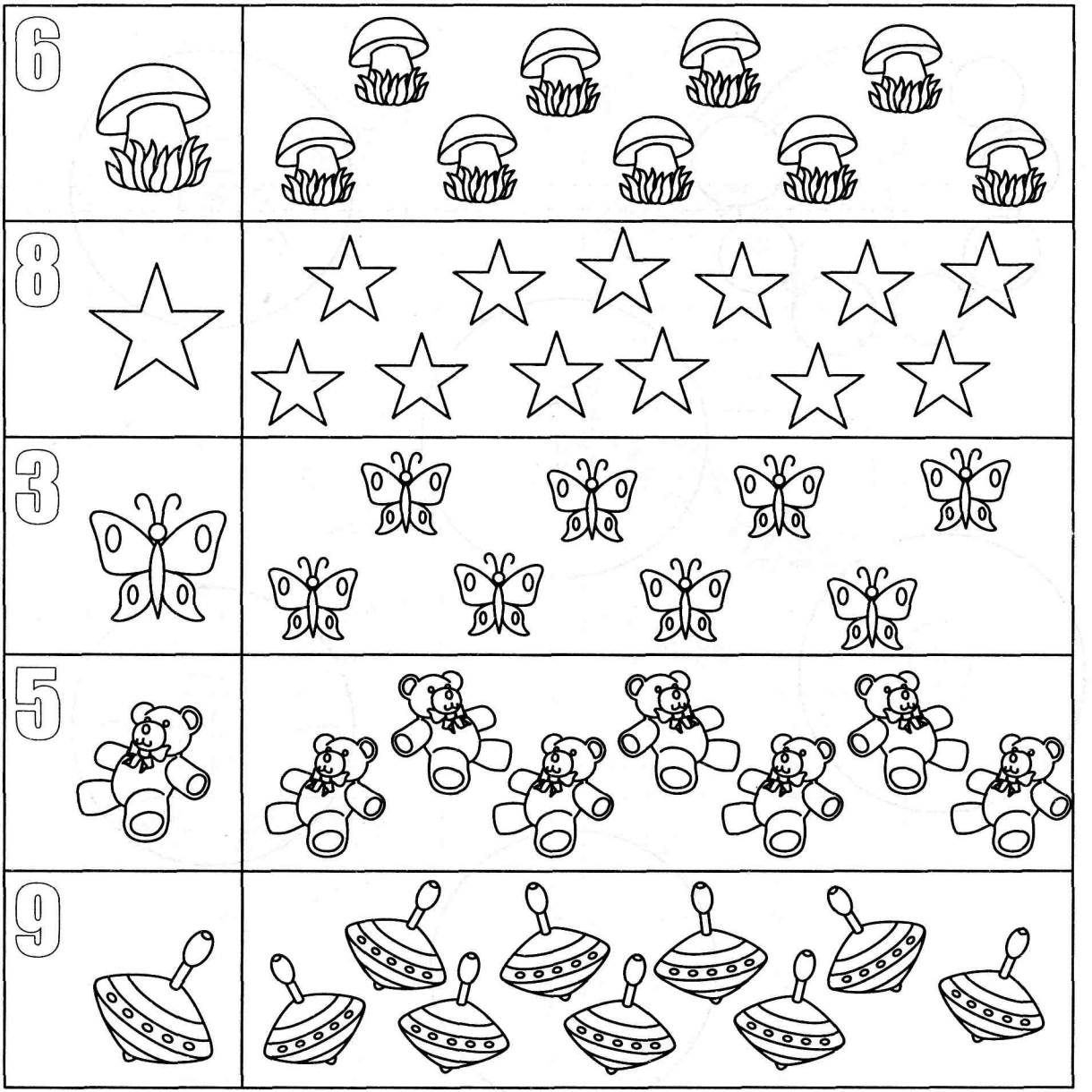

Цифра в каждом кольце показывает, сколько шариков надо нарисовать. Нарисуй сам.

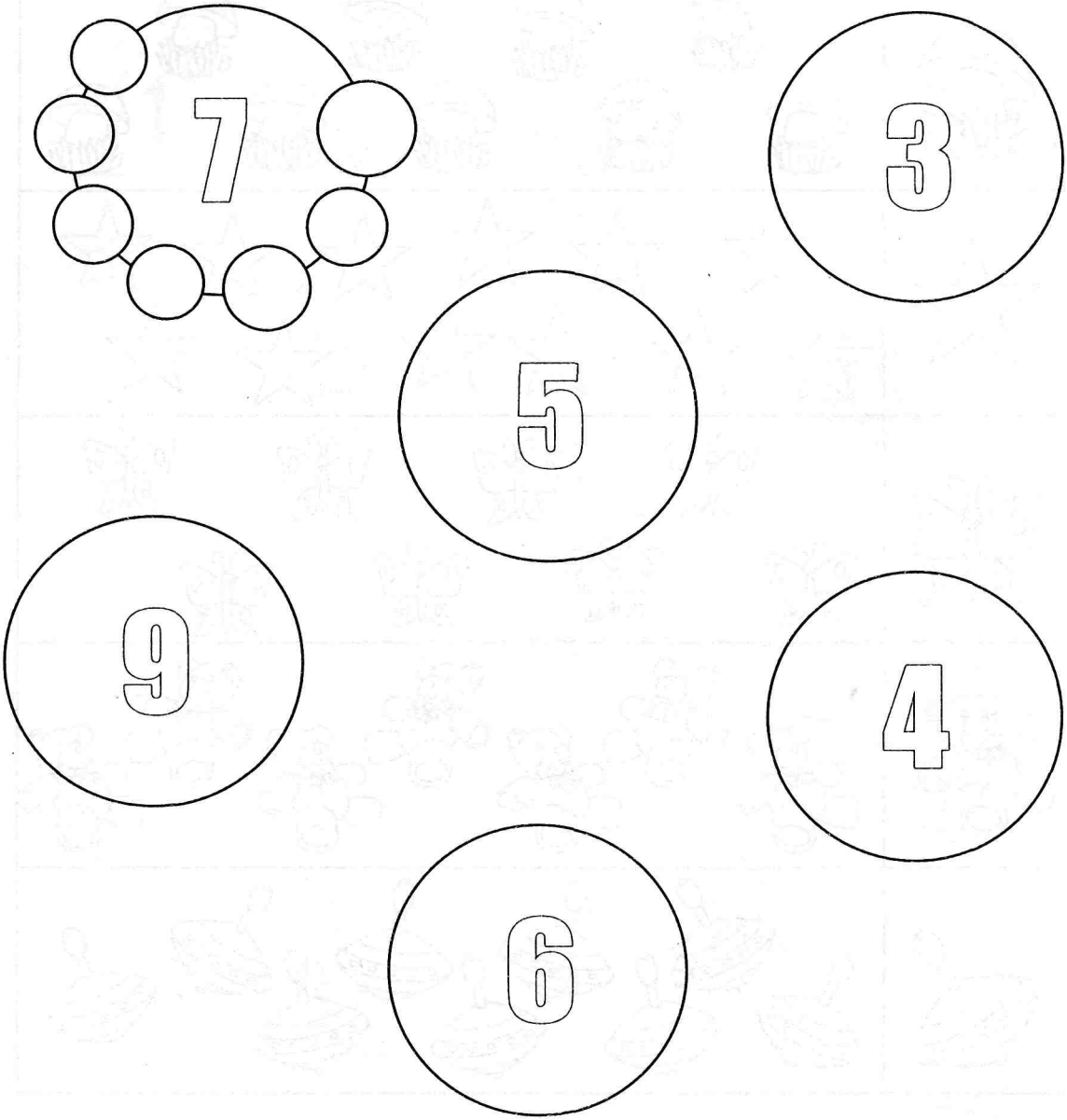

Раскрась рамки с одинаковым количеством предметов в одинаковый цвет.

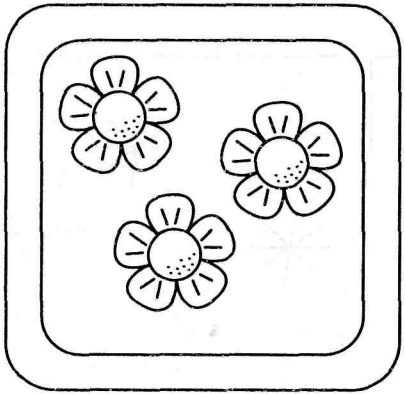

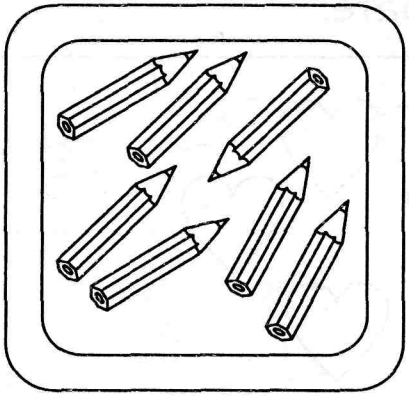

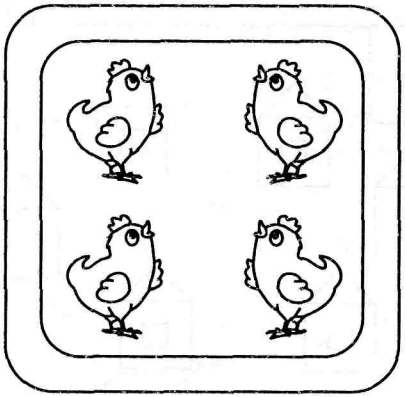

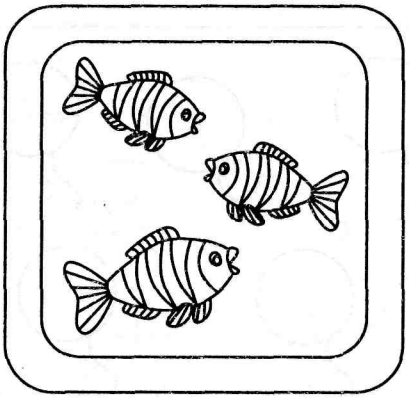

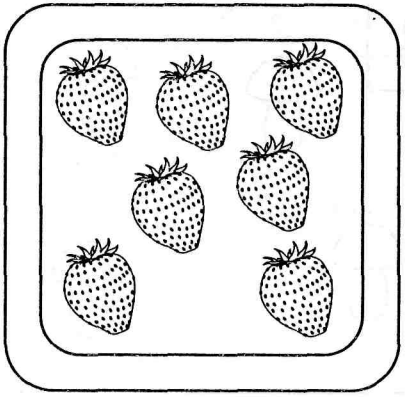

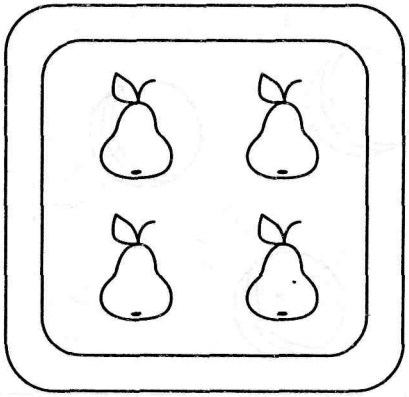

В каждой рамочке дорисуй или зачеркни столько предметов, чтобы их количество соответствовало числу в квадрате.

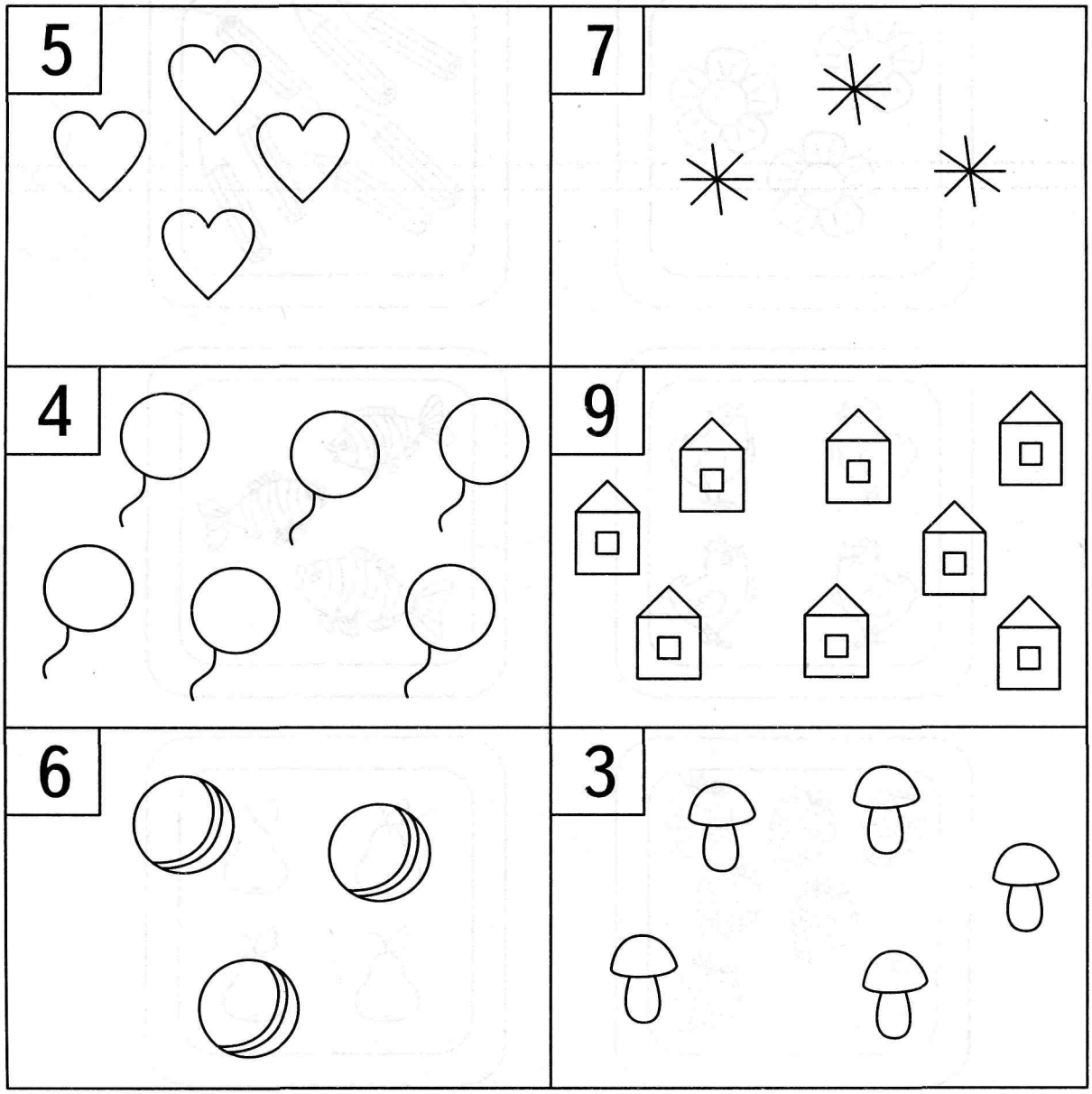

По сколько каждого вида птиц на картинке? Сосчитай и напиши цифру.

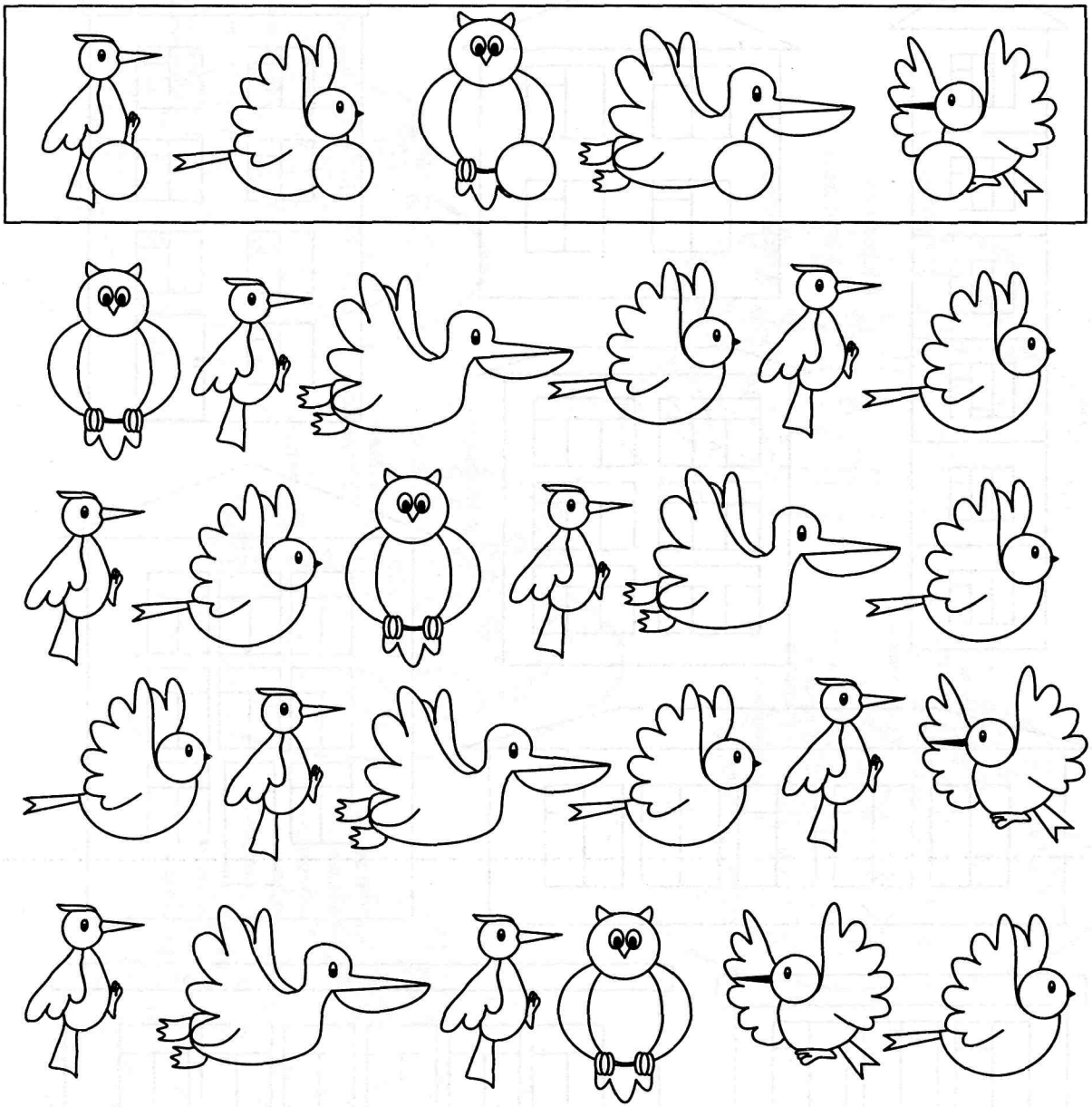

Найди домики, в которых шесть окон.

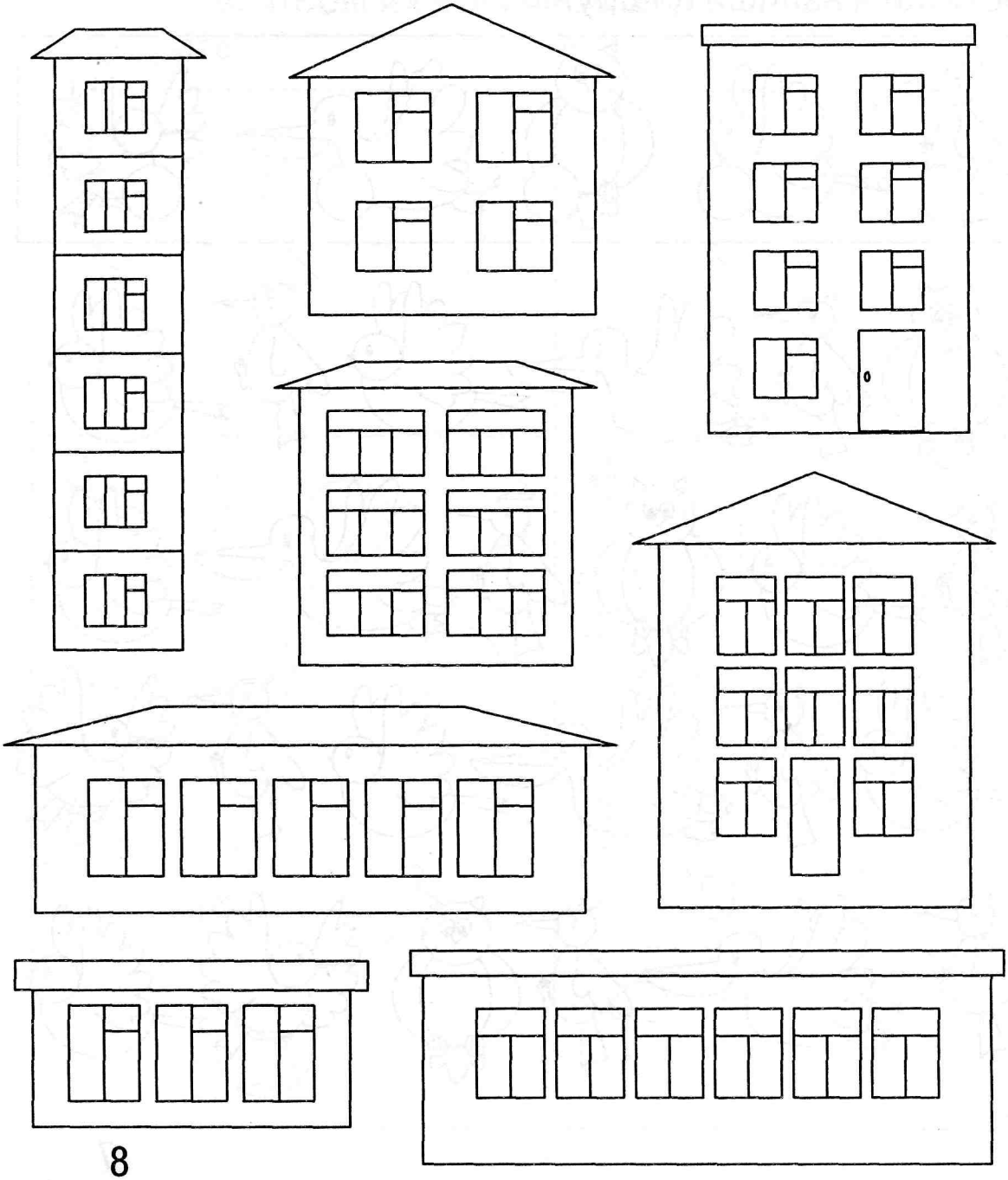

По сколько свечей на каждом торте? Напиши.

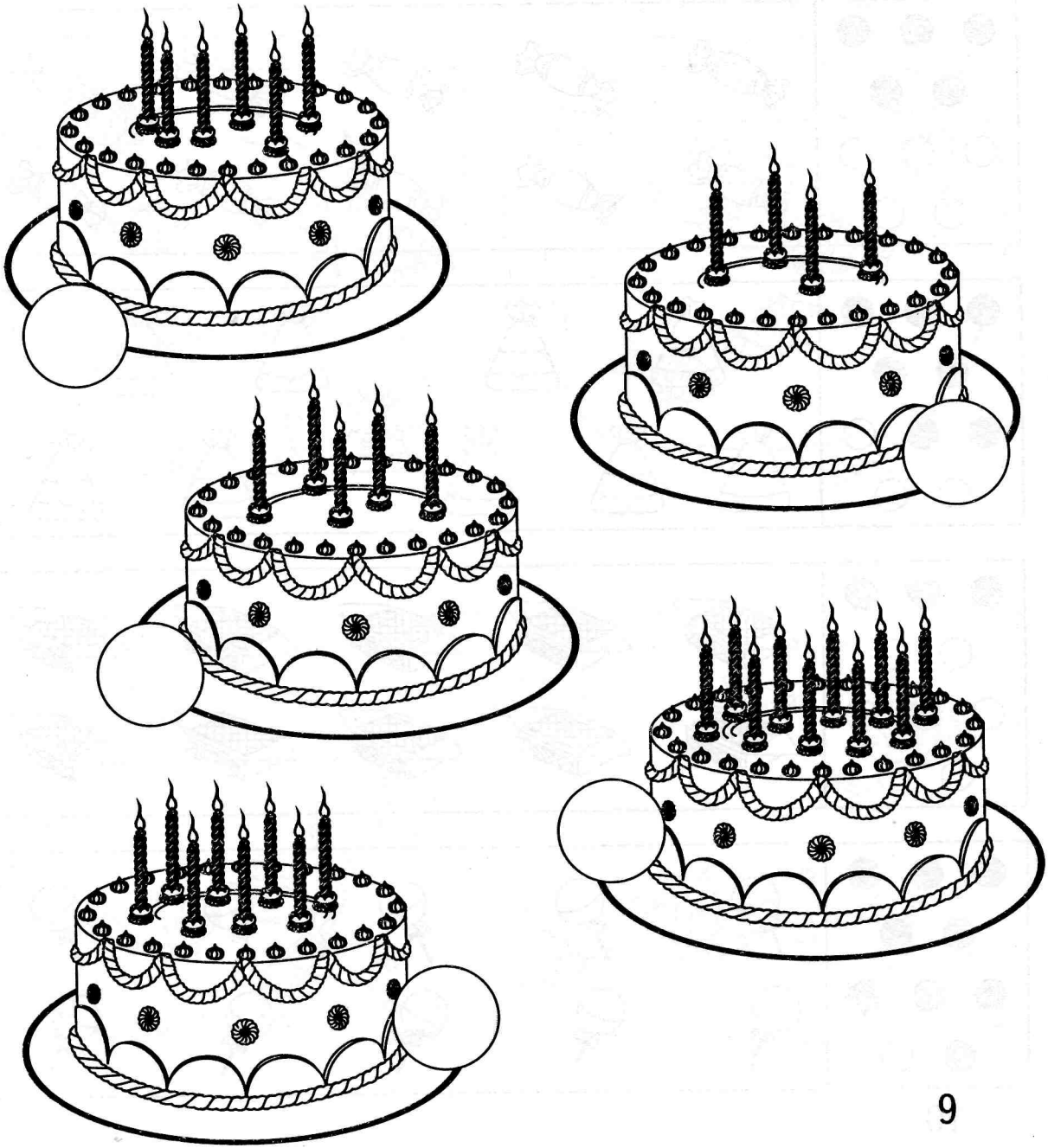

В каждом ряду сосчитай закрашенные кружочки слева и раскрась столько же конфет.

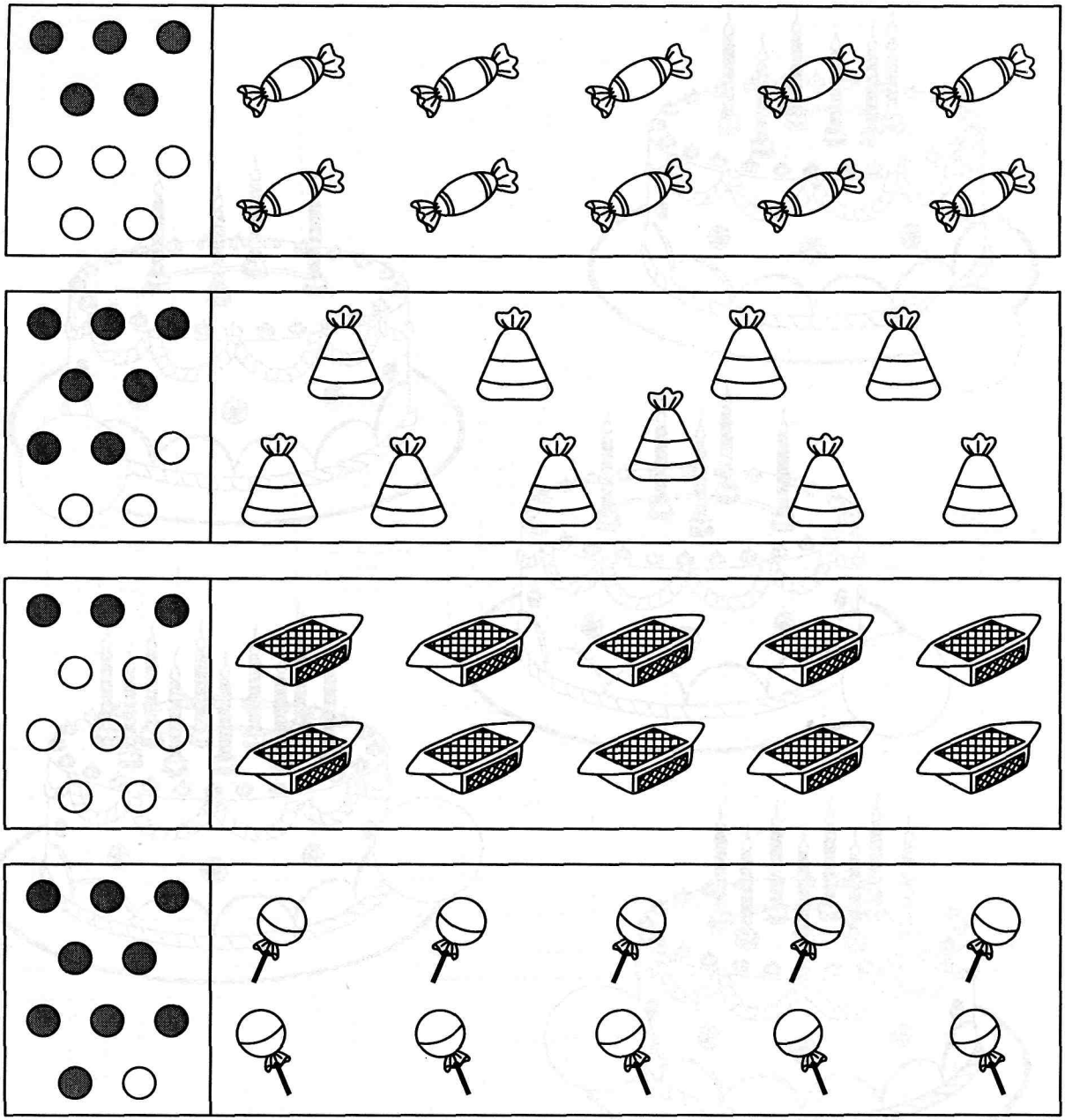

Сколько рыбок плавает в круглом аквариуме (квадратном, прямоугольном)?

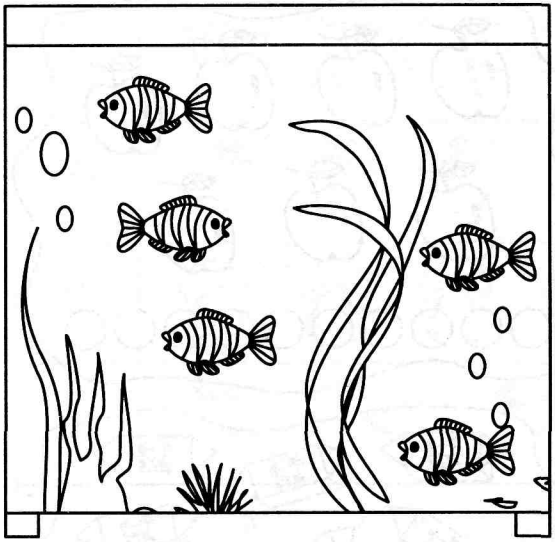

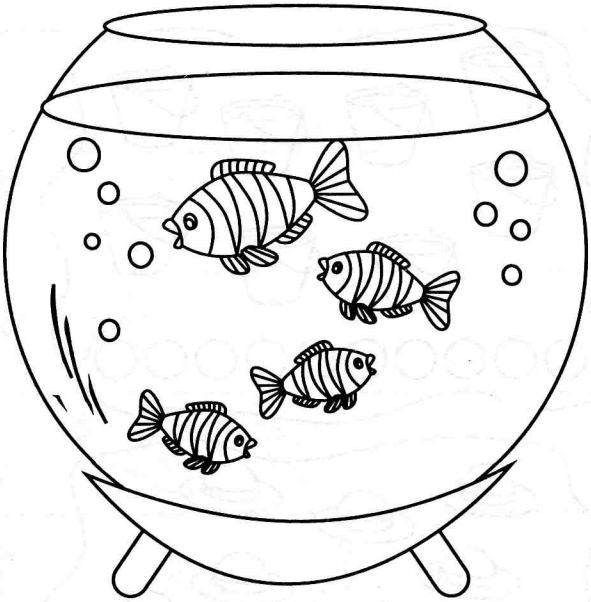

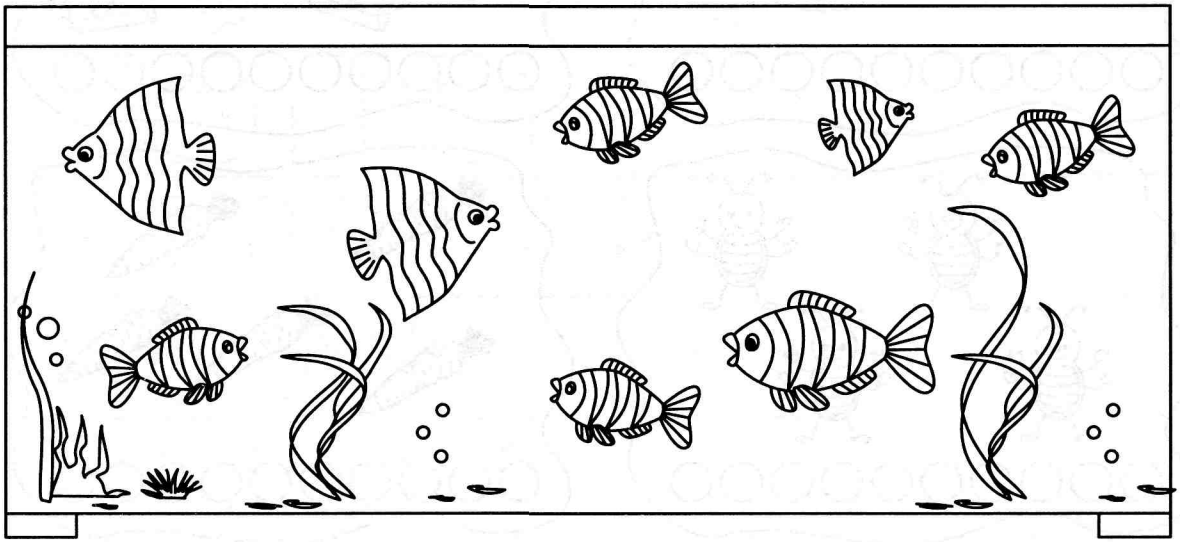

Сосчитай предметы в каждой группе и закрась столько же кружочков под рисунками.

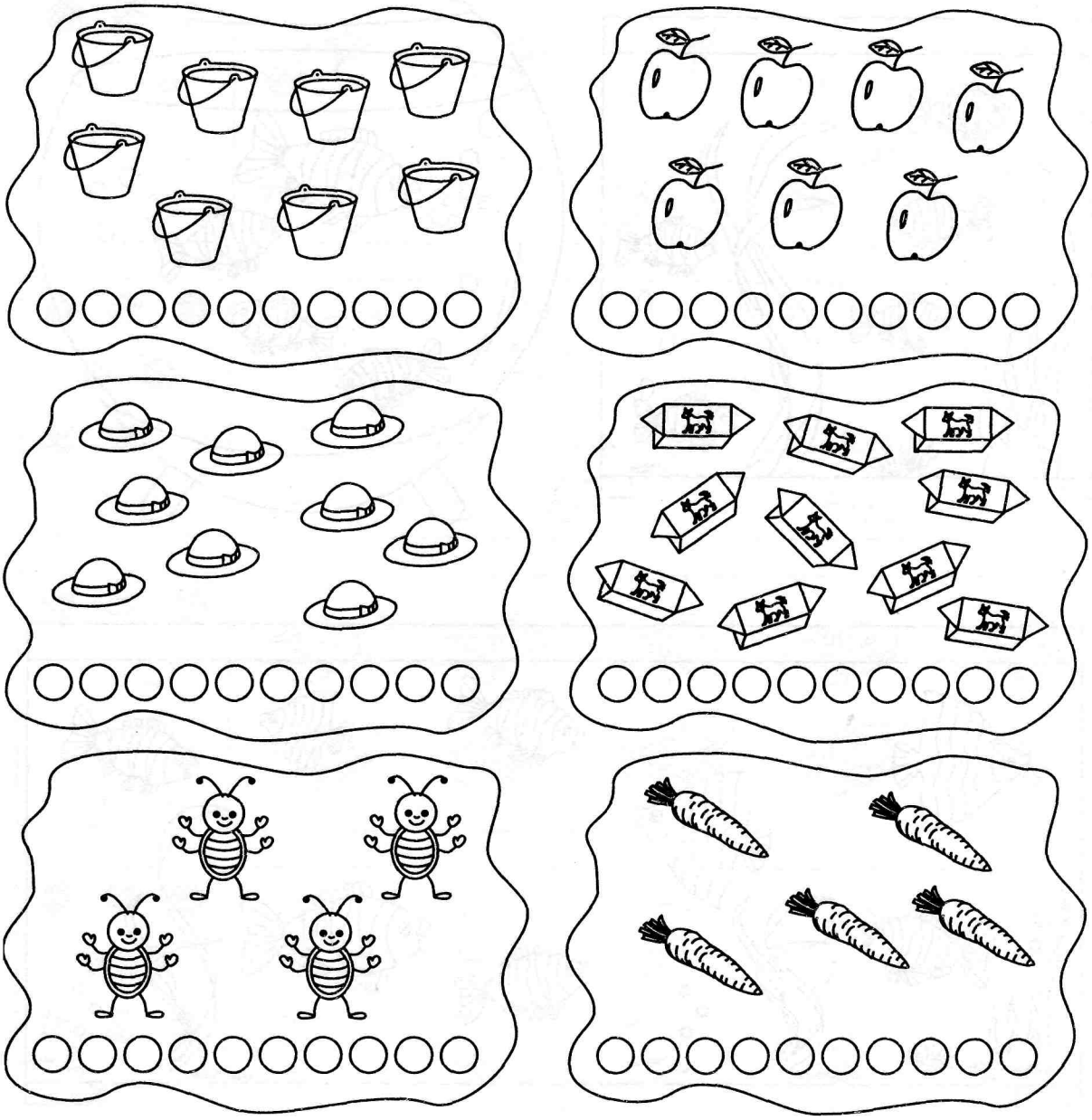

Дорисуй или зачеркни предметы так, чтобы их количество соответствовало цифре.

1	
2	
3	
4	
5	
6	
7	
8	
9	
10	

Сколько углов у каждой фигурки? Сосчитай и напиши.

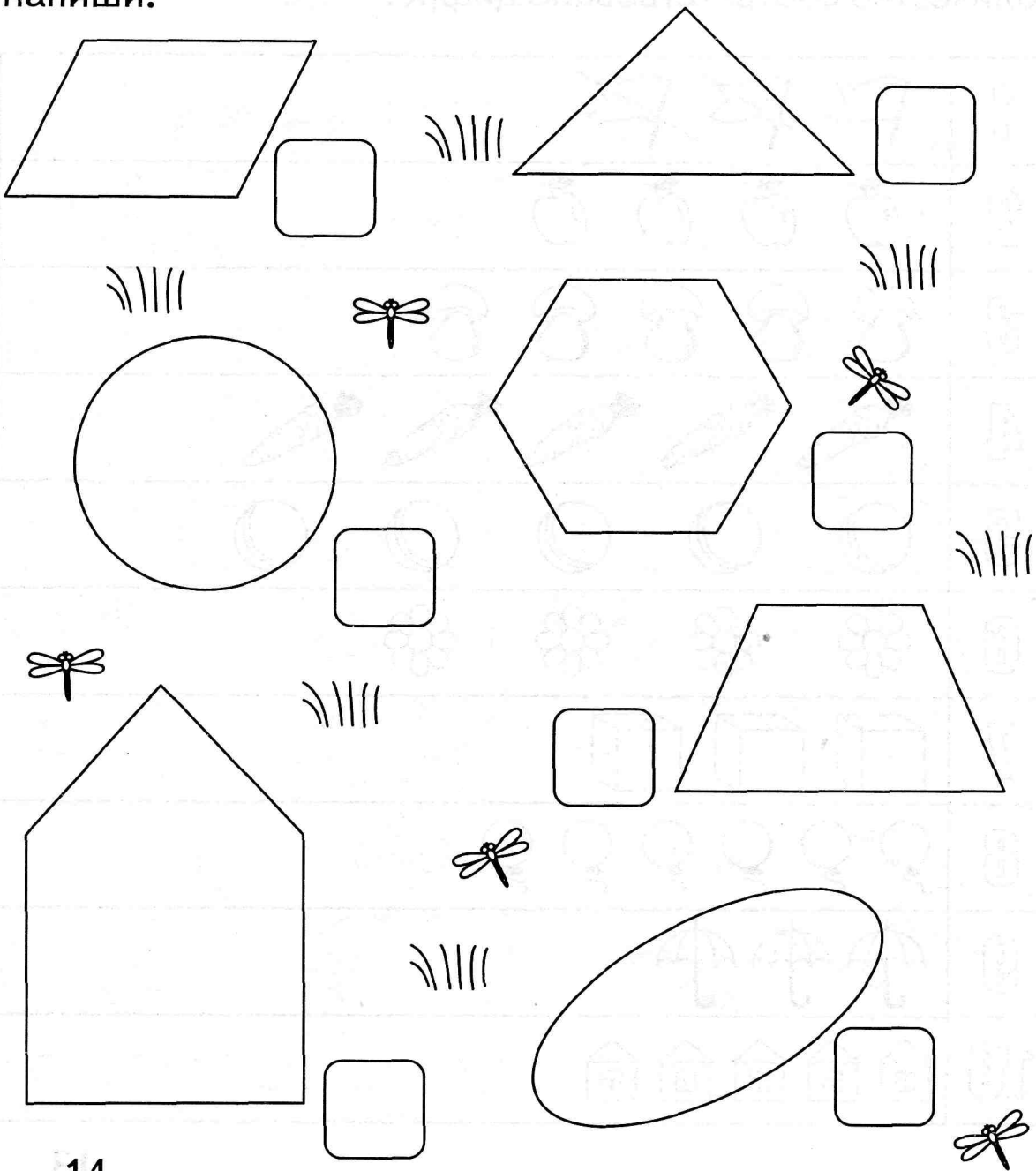

Найди в каждом ряду группу, количество предметов в которой отличается от других.

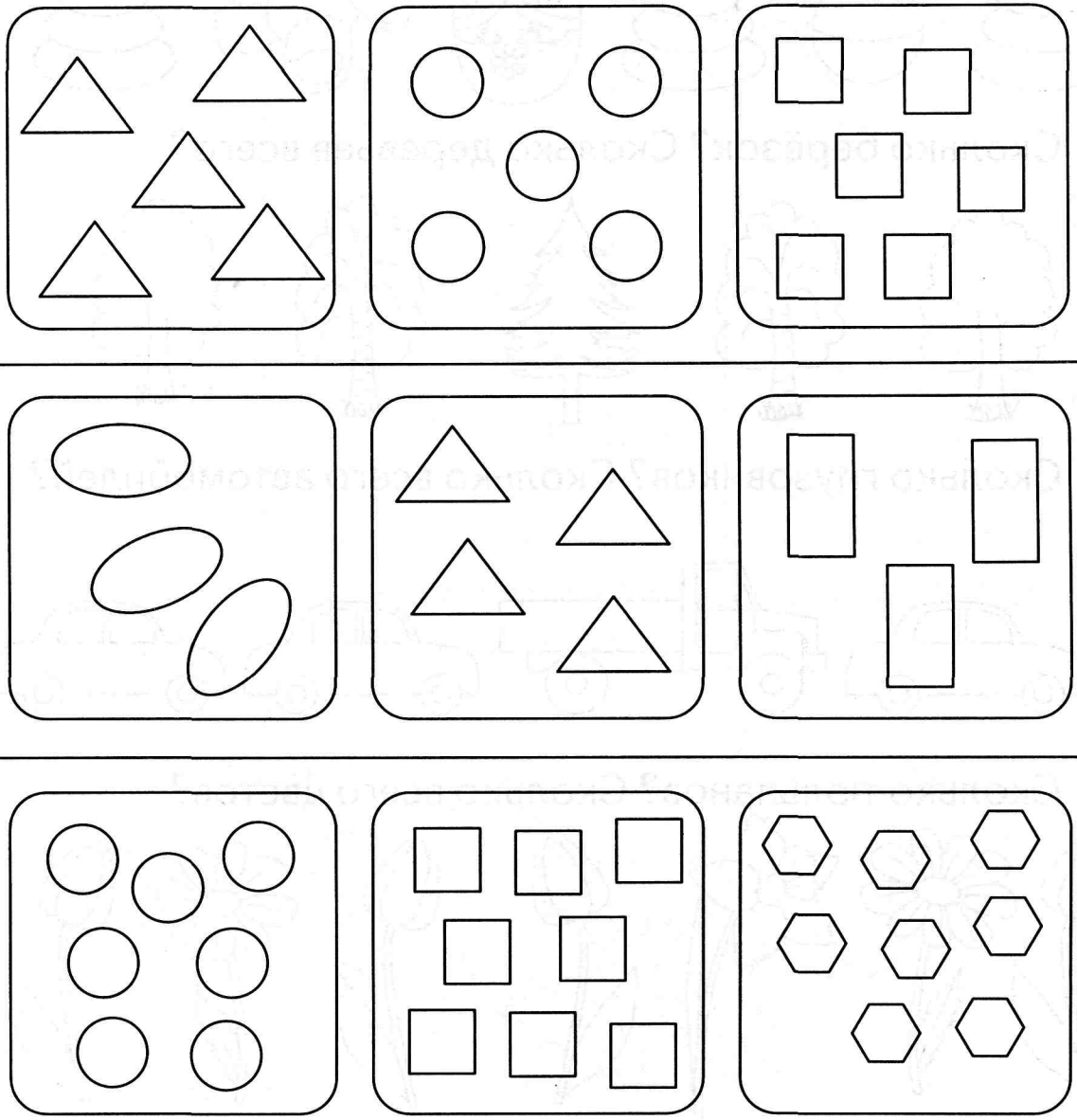

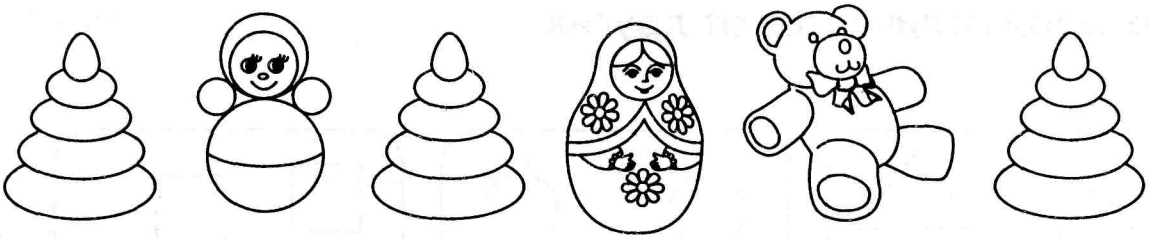

Сколько пирамидок? Сколько игрушек всего?

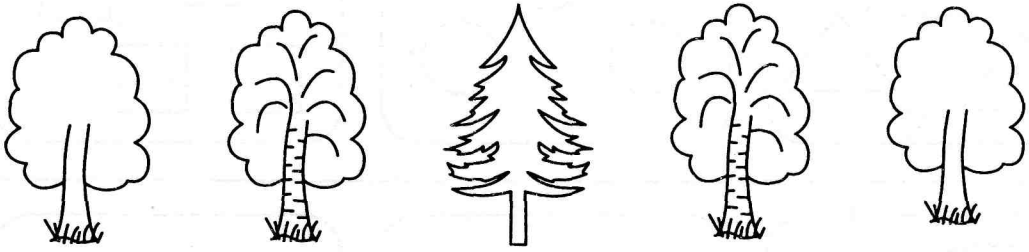

Сколько берёзок? Сколько деревьев всего?

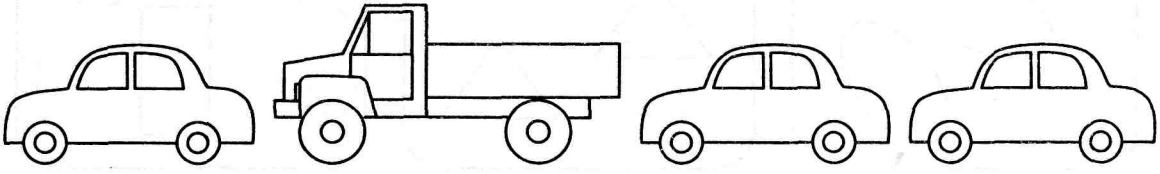

Сколько грузовиков? Сколько всего автомобилей?

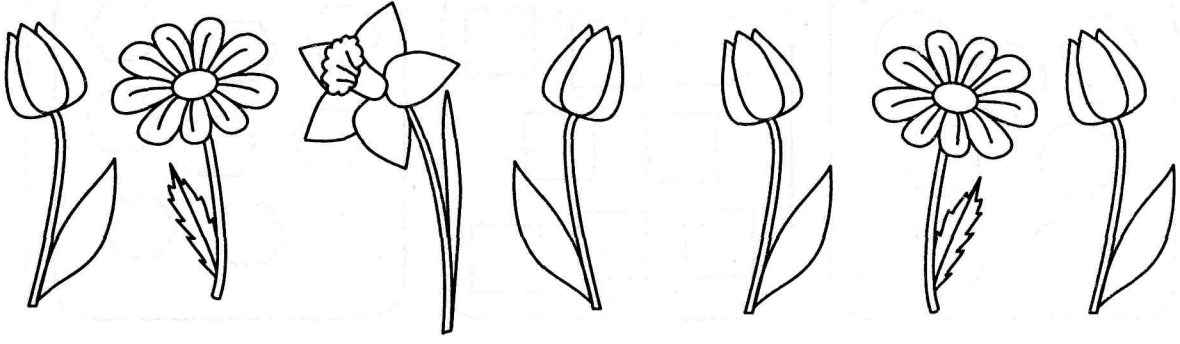

Сколько тюльпанов? Сколько всего цветов?

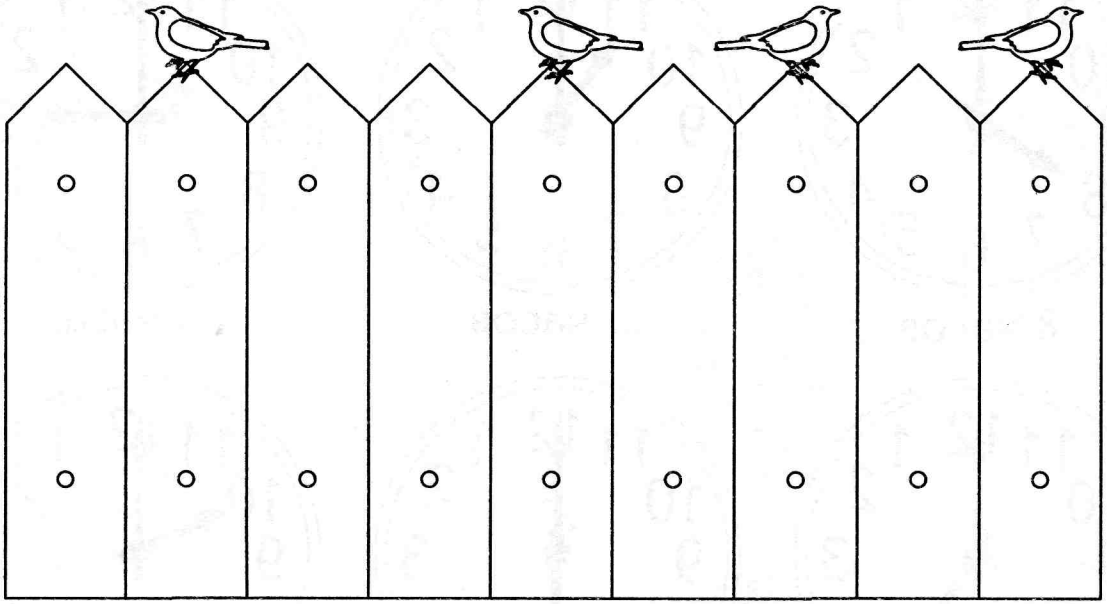

На каких по счёту досках забора сидят птички? Сколько всего досок, сколько птичек?

Под какими по счету ёлочками спрятались грибочки? Сколько всего ёлок, сколько грибов?

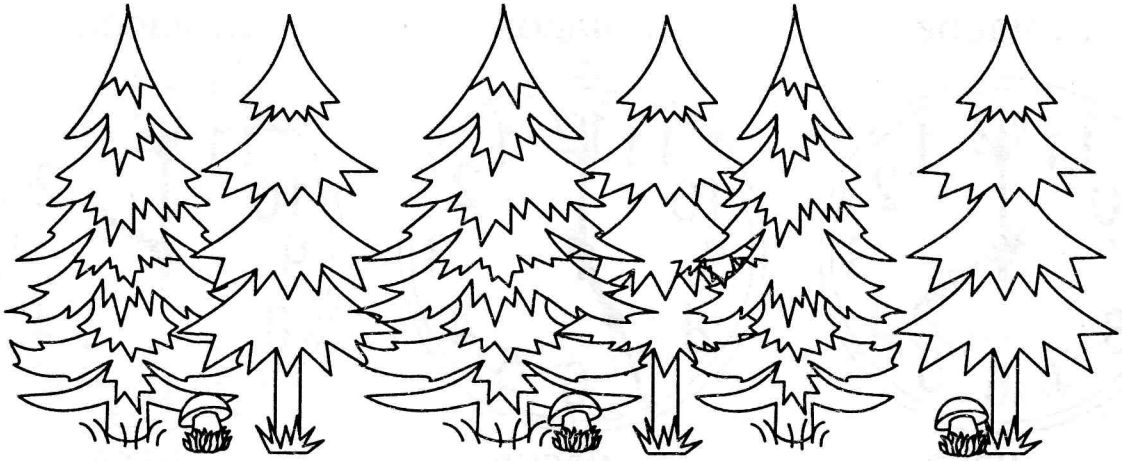

Какое время показывают часы? Напиши цифры.

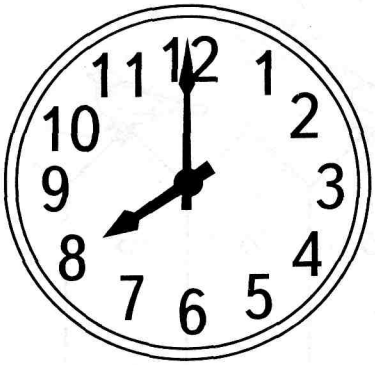

8 часов

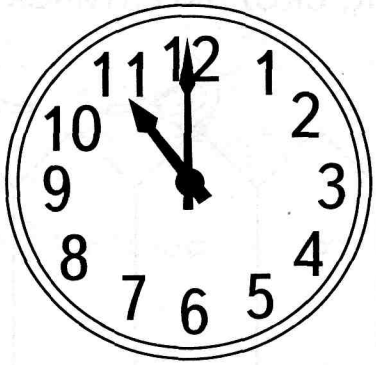

... часов

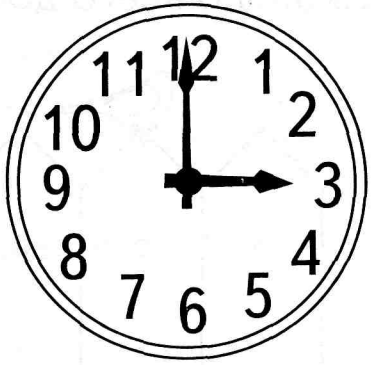

... часа

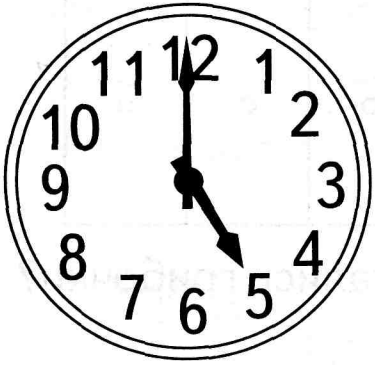

... часов

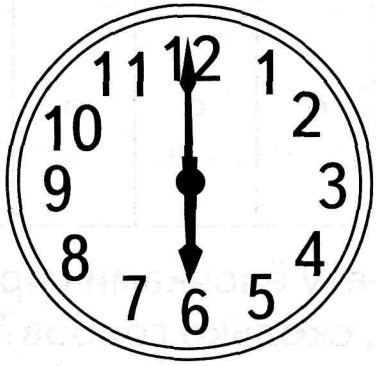

... часов

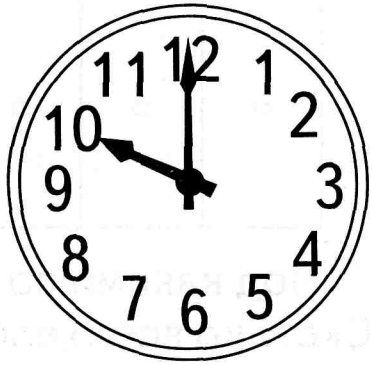

... часов

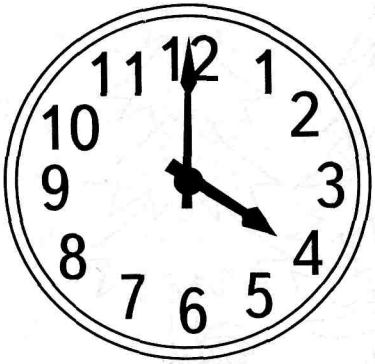

... часа

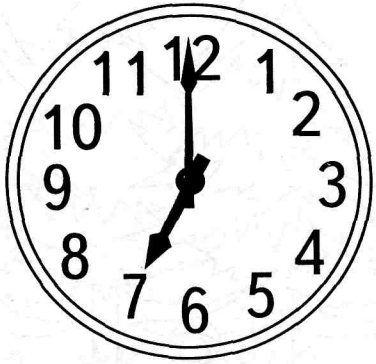

... часов

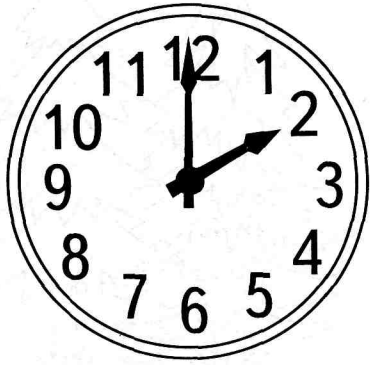

... часа

Сосчитай, сколько на картинке цыплят? Сколько червяков? Сколько цыплят осталось без червяков?

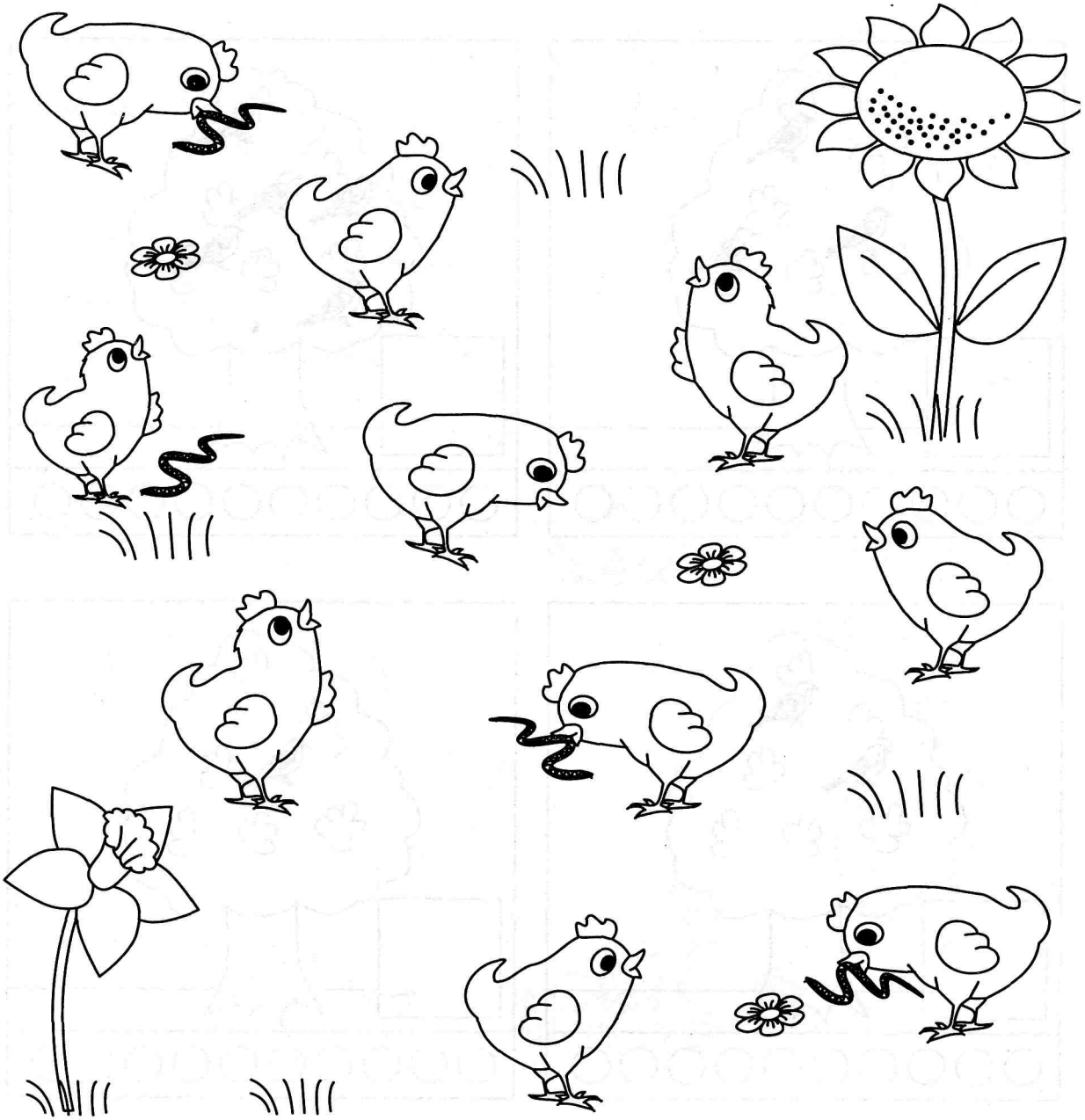

Сосчитай птичек на каждом дереве. Закрась столько же кружочков. Напиши цифру.

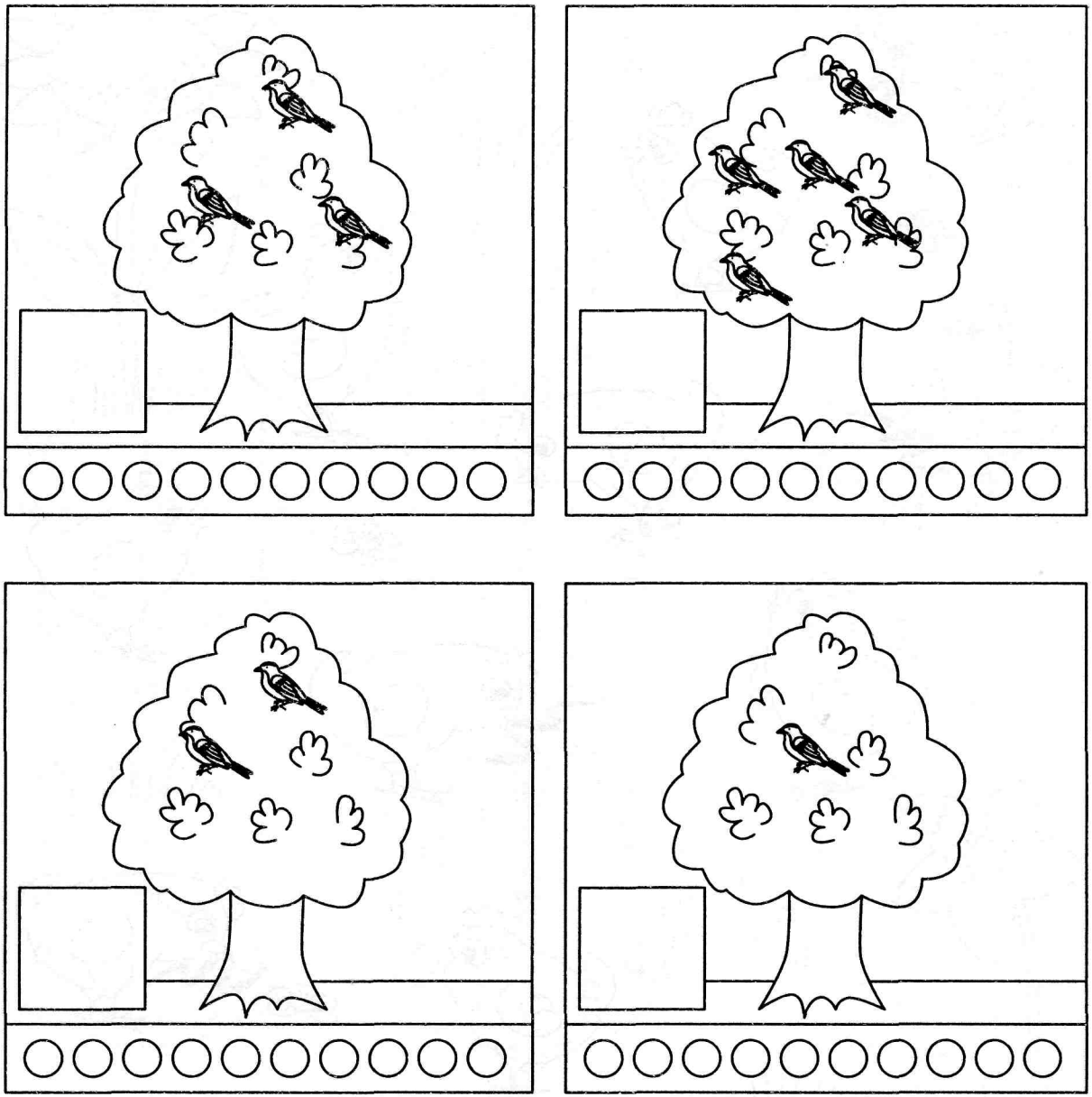

Раскрась семь предметов в красный цвет, шесть - в синий, пять - в зелёный, четыре - в жёлтый.

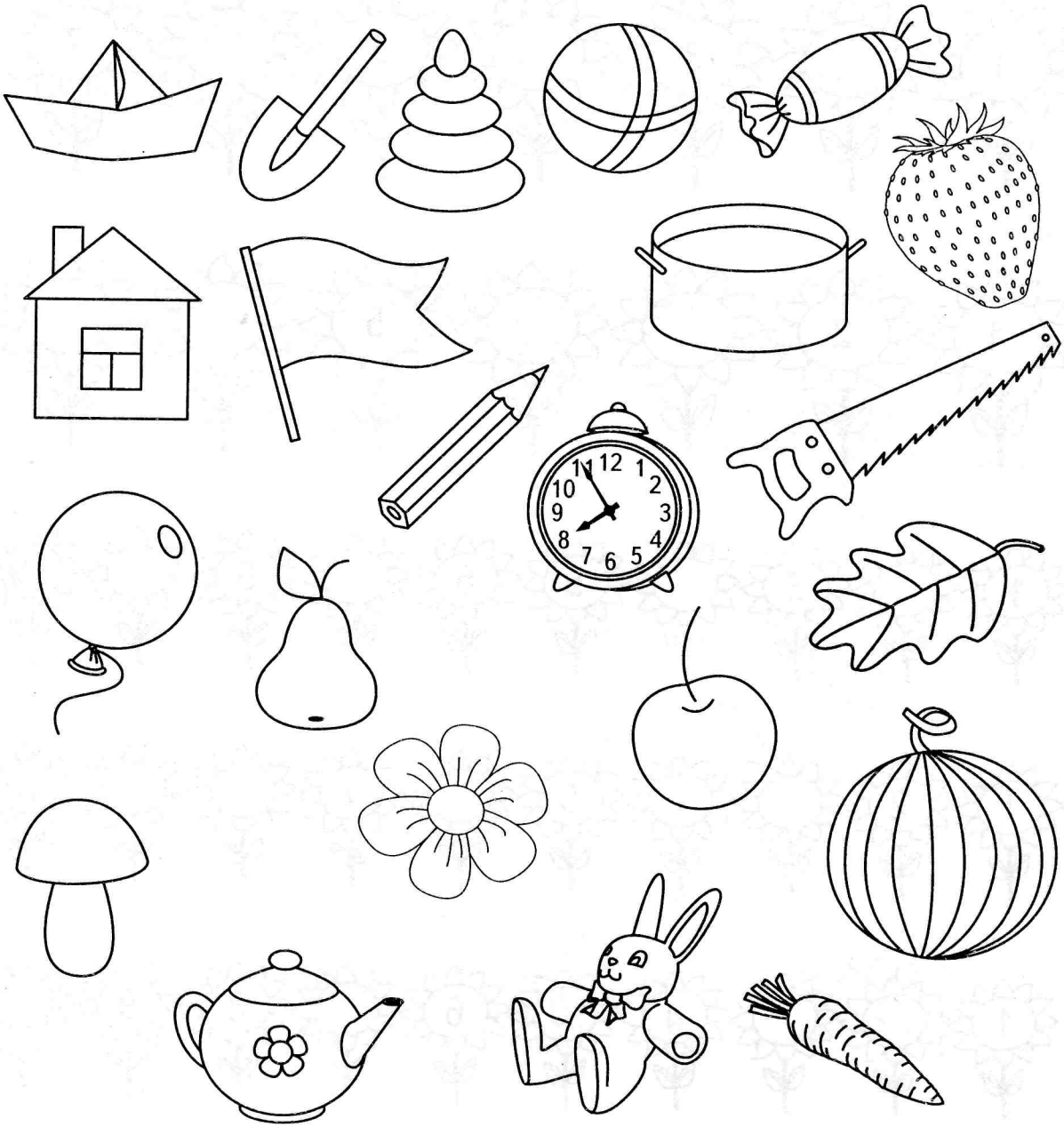

Напиши пропущенные числа.

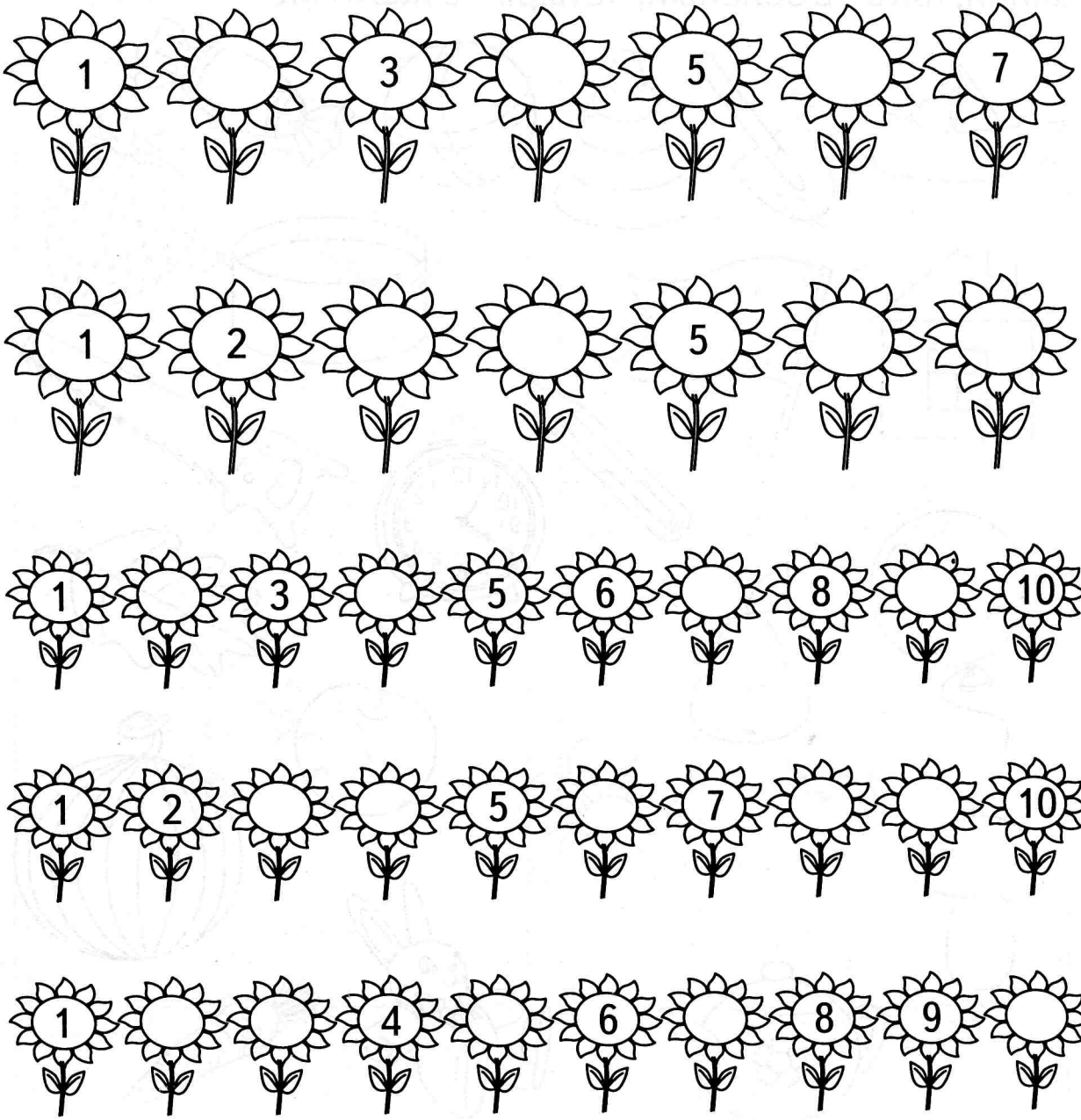

На каждом рисунке раскрась столько бусин, сколько показывает цифра в квадрате.

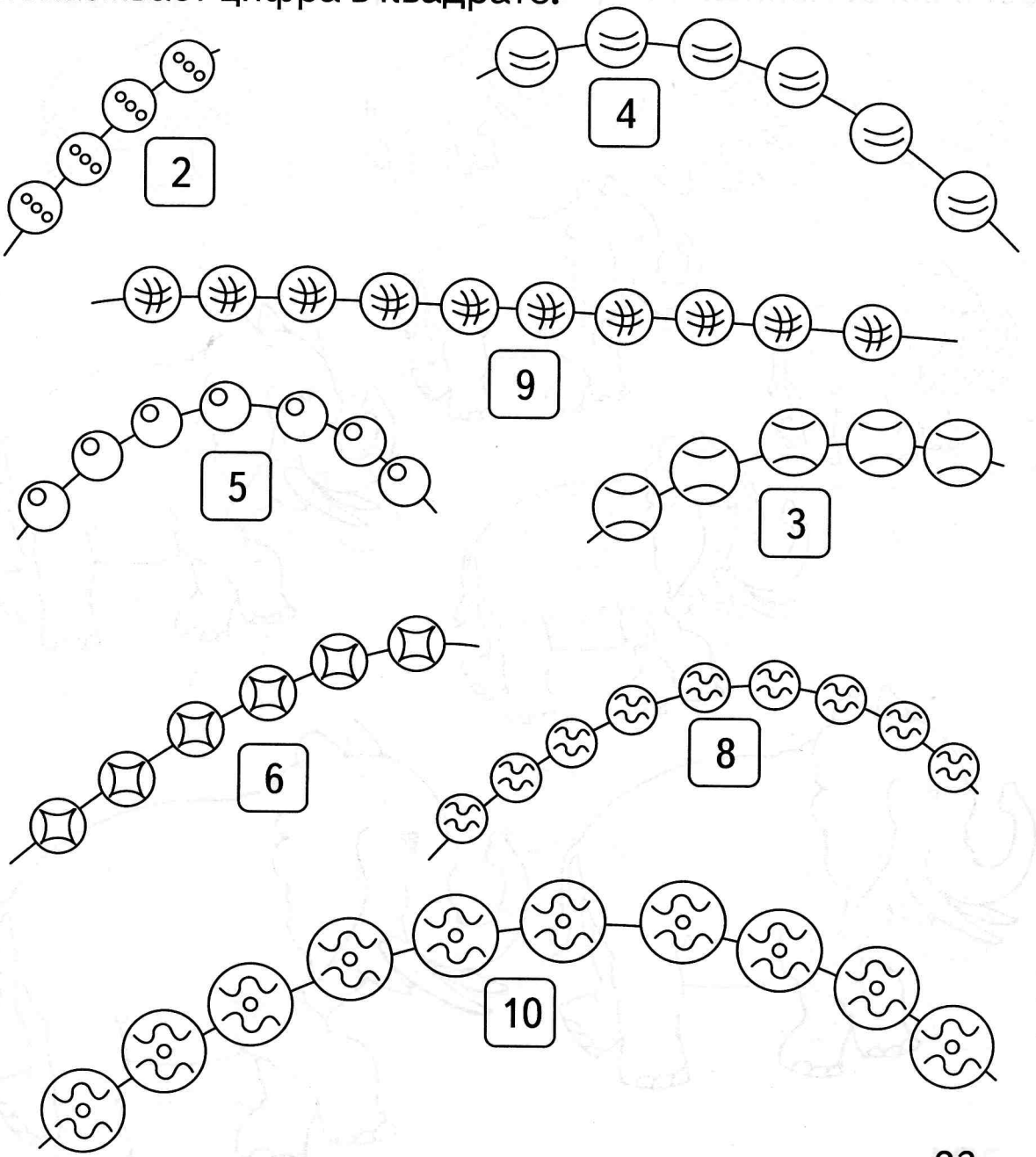

Расставь слоников от самого маленького до самого большого. Напиши им цифры по порядку.

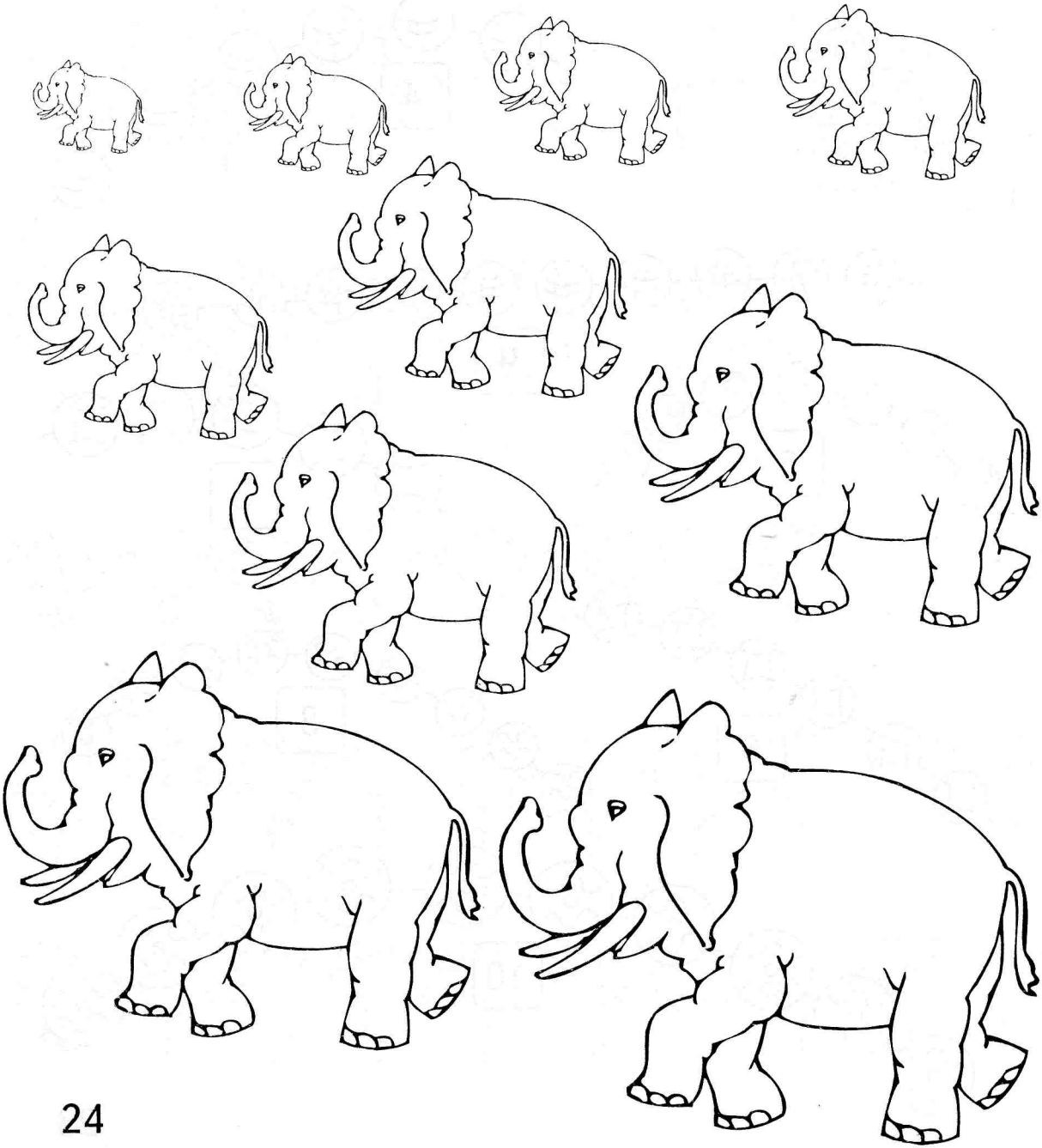

Соедини цветы с одинаковым количеством лепестков.

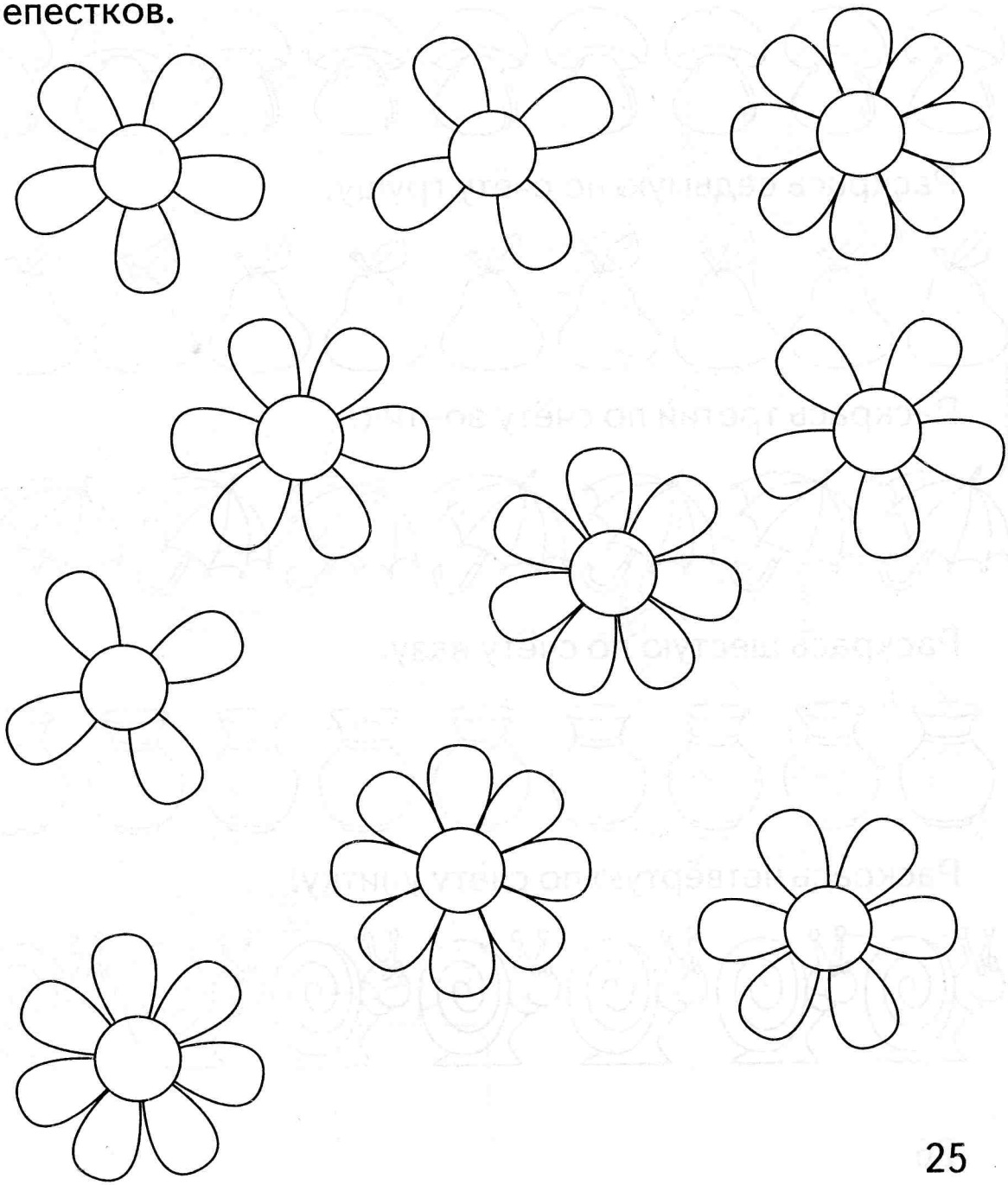

Раскрась пятый по счёту гриб.

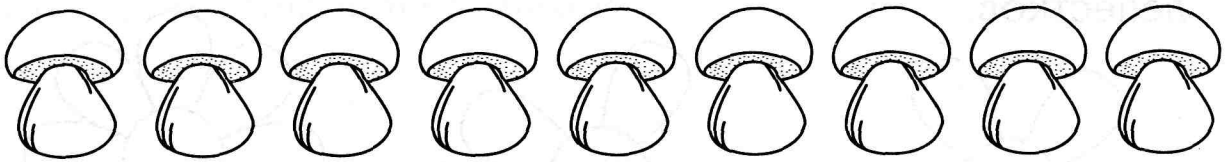

Раскрась седьмую по счёту грушу.

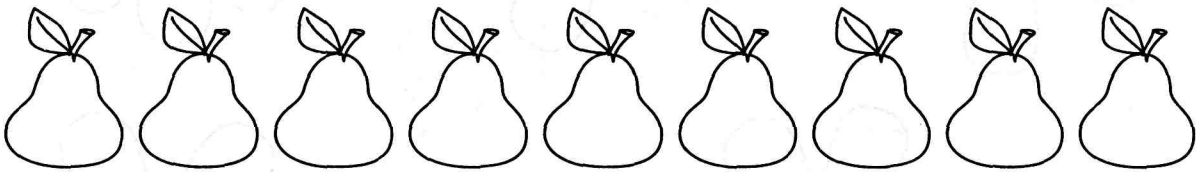

Раскрась третий по счёту зонтик.

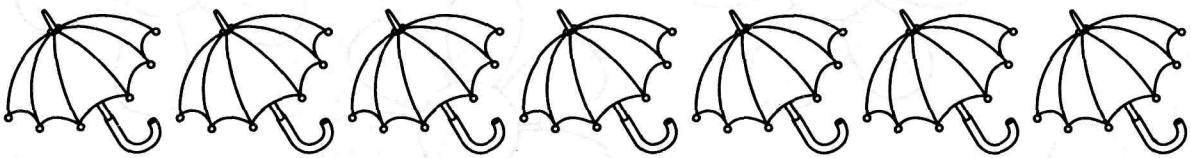

Раскрась шестую по счёту вазу.

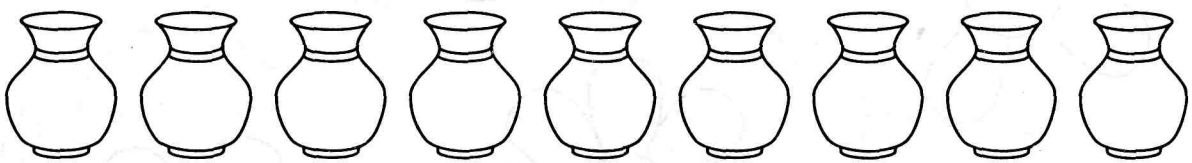

Раскрась четвёртую по счёту улитку.

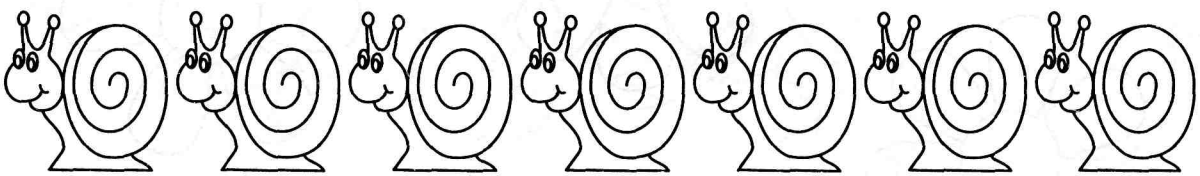

Сколько яблок? Напиши.

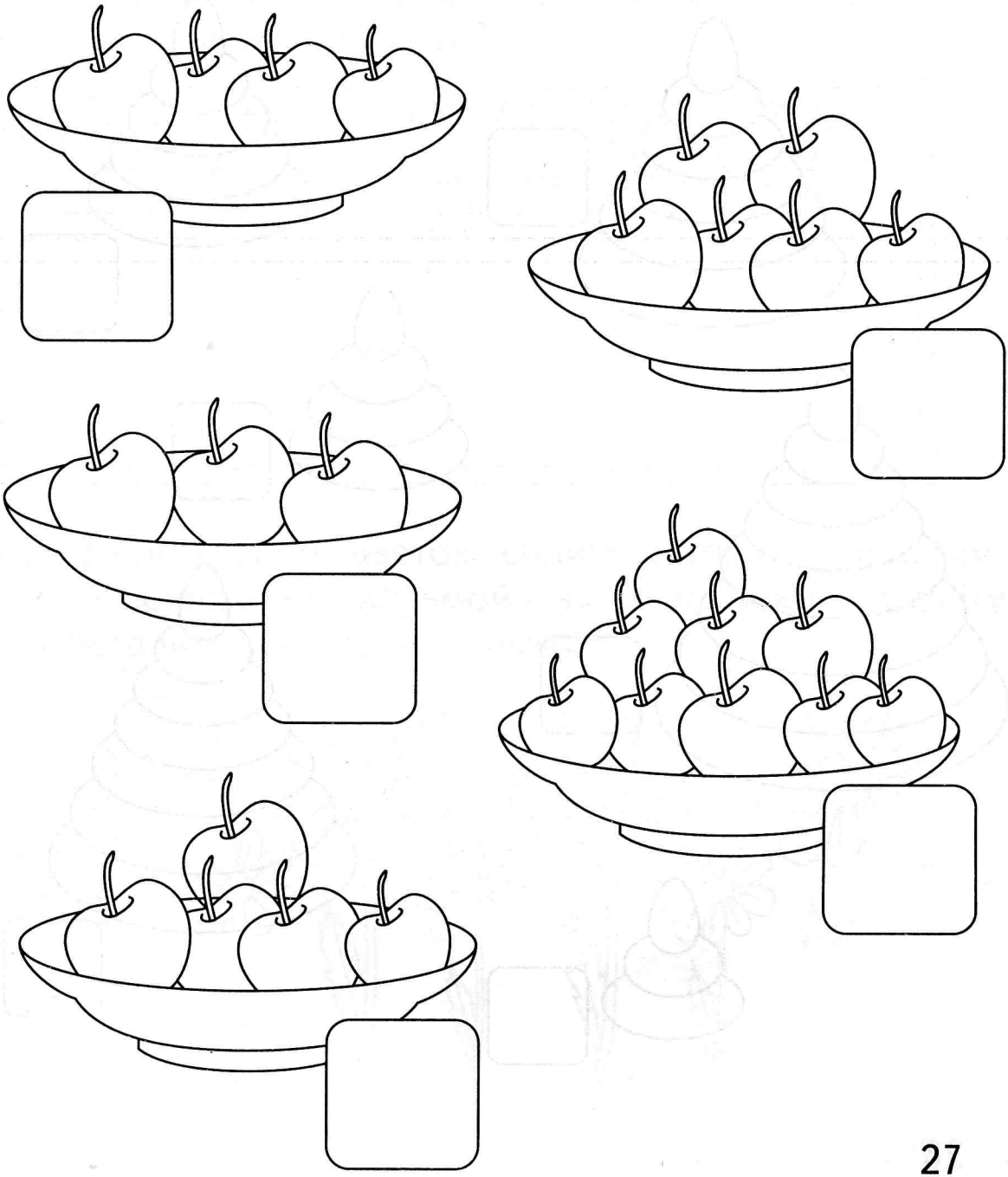

Сколько колечек на каждой пирамидке? Напиши.

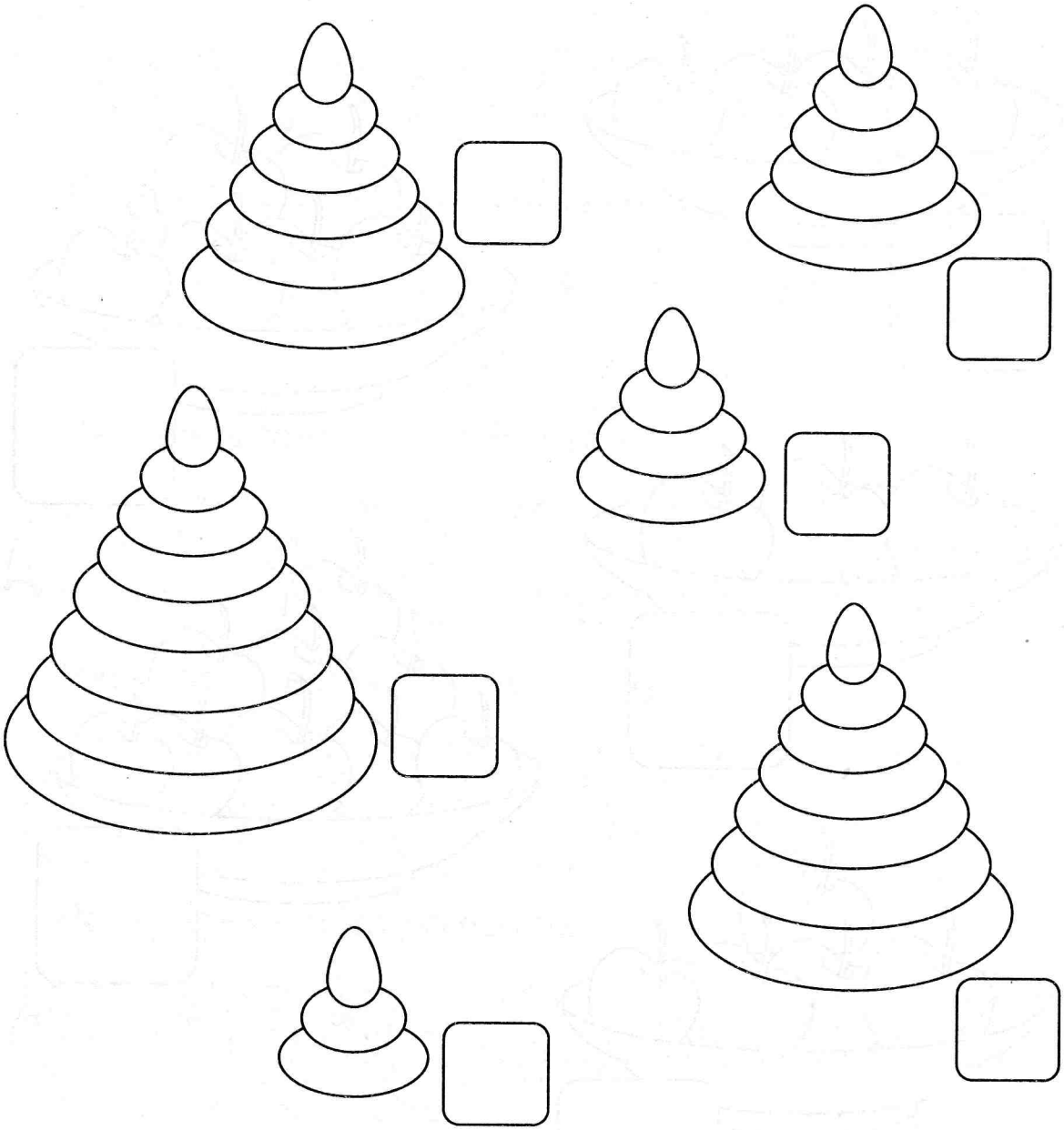

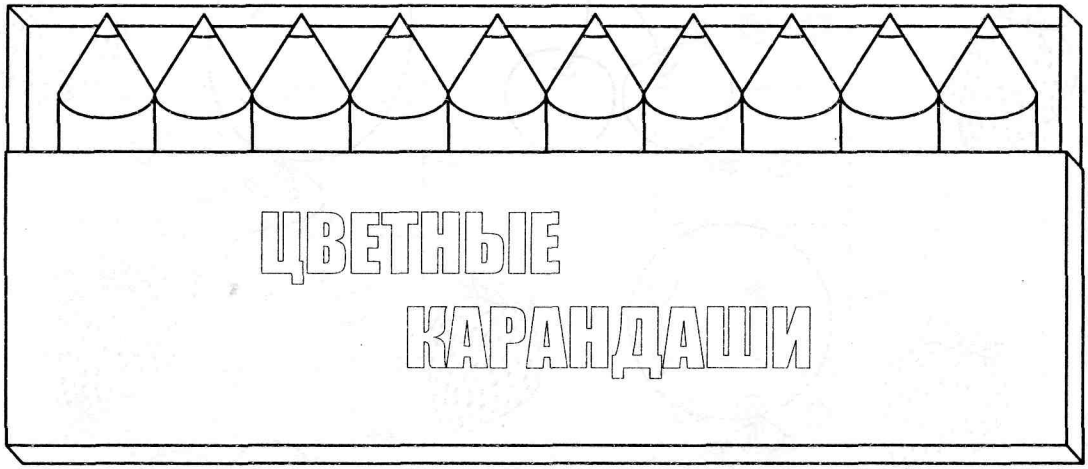

Раскрась первый карандаш синим цветом, четвёртый - зелёным, десятый - жёлтым. Какие по счёту карандаши остались нераскрашенными?

Раскрась второй цветок синим, пятый - красным, седьмой оранжевым, восьмой - жёлтым. Какие по счёту цветы остались нераскрашенными?

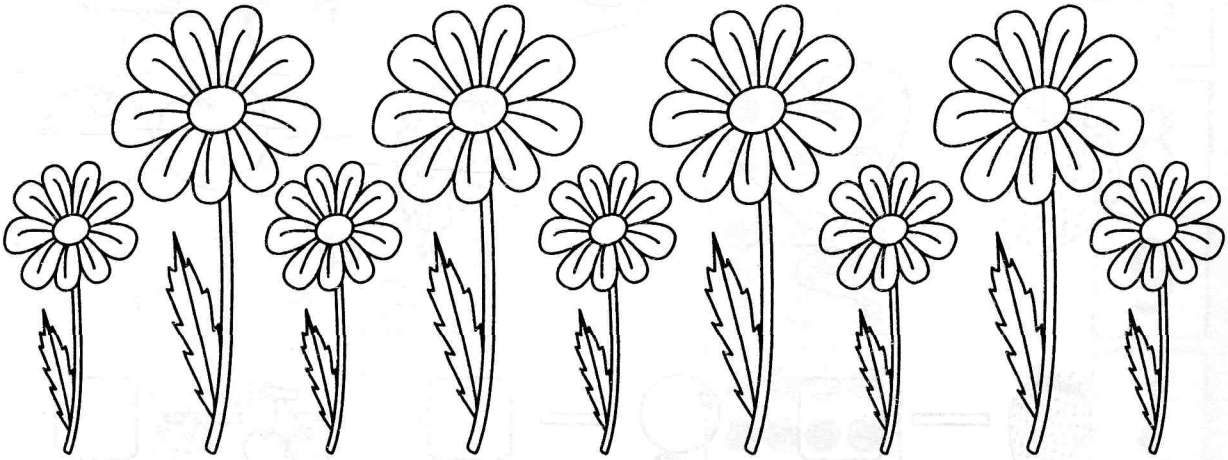

Сосчитай, сколько на рисунке ягод, вишенок, шариков. Напиши.

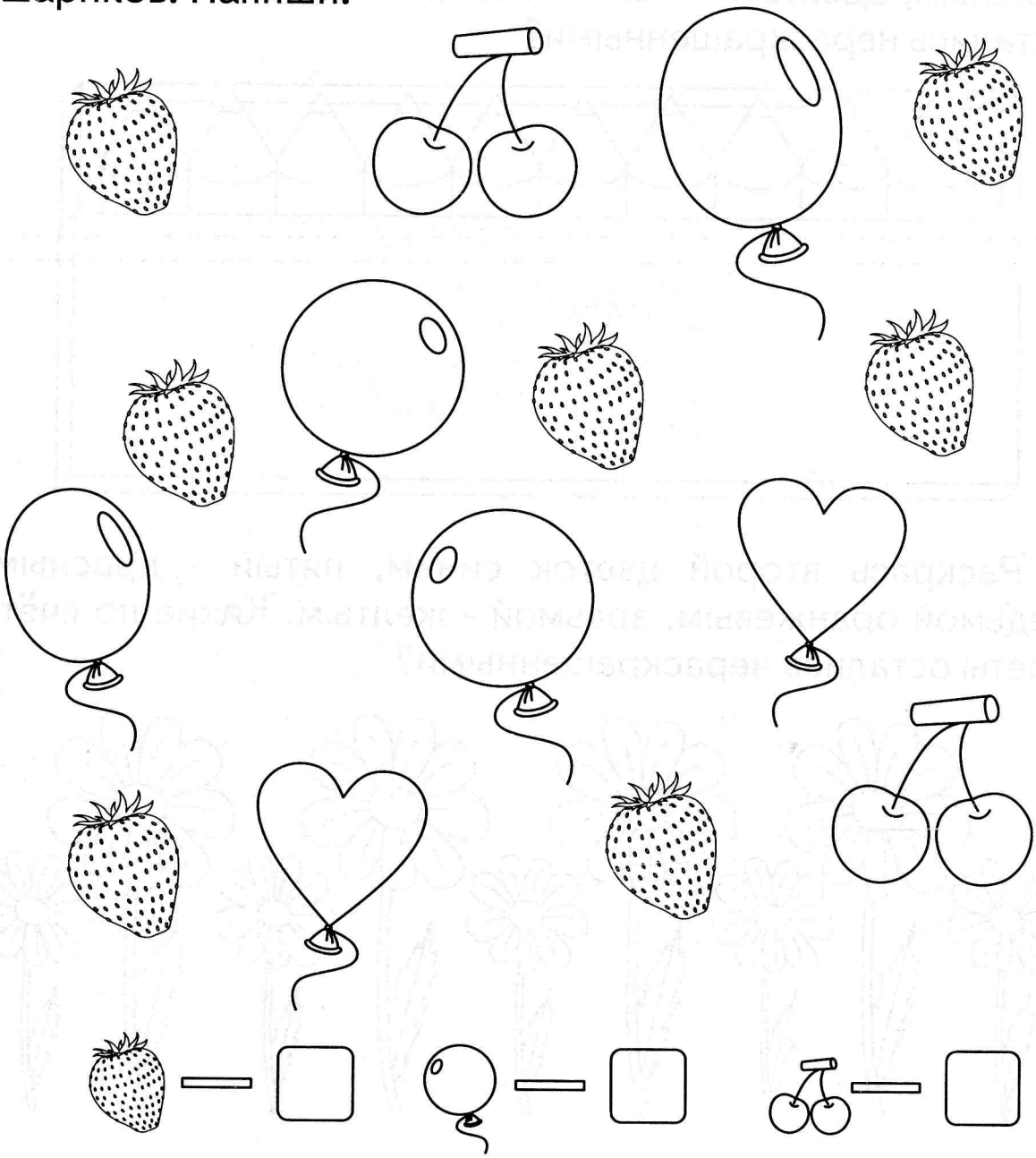

Подбери одинаковое количество предметов и точек, соедини с подходящей цифрой.

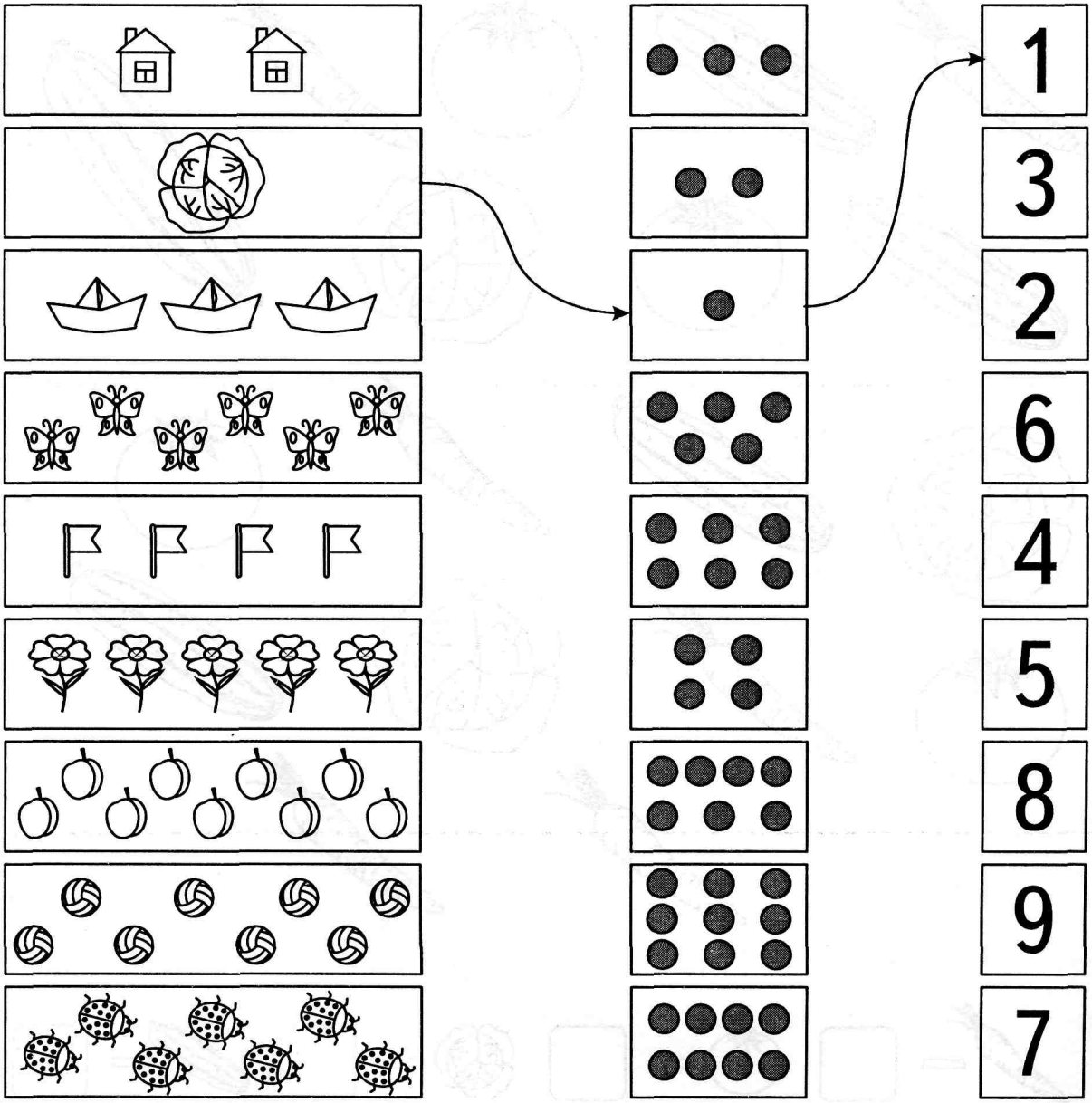

Сосчитай, сколько на рисунке морковок, огурцов, помидоров, капусты.

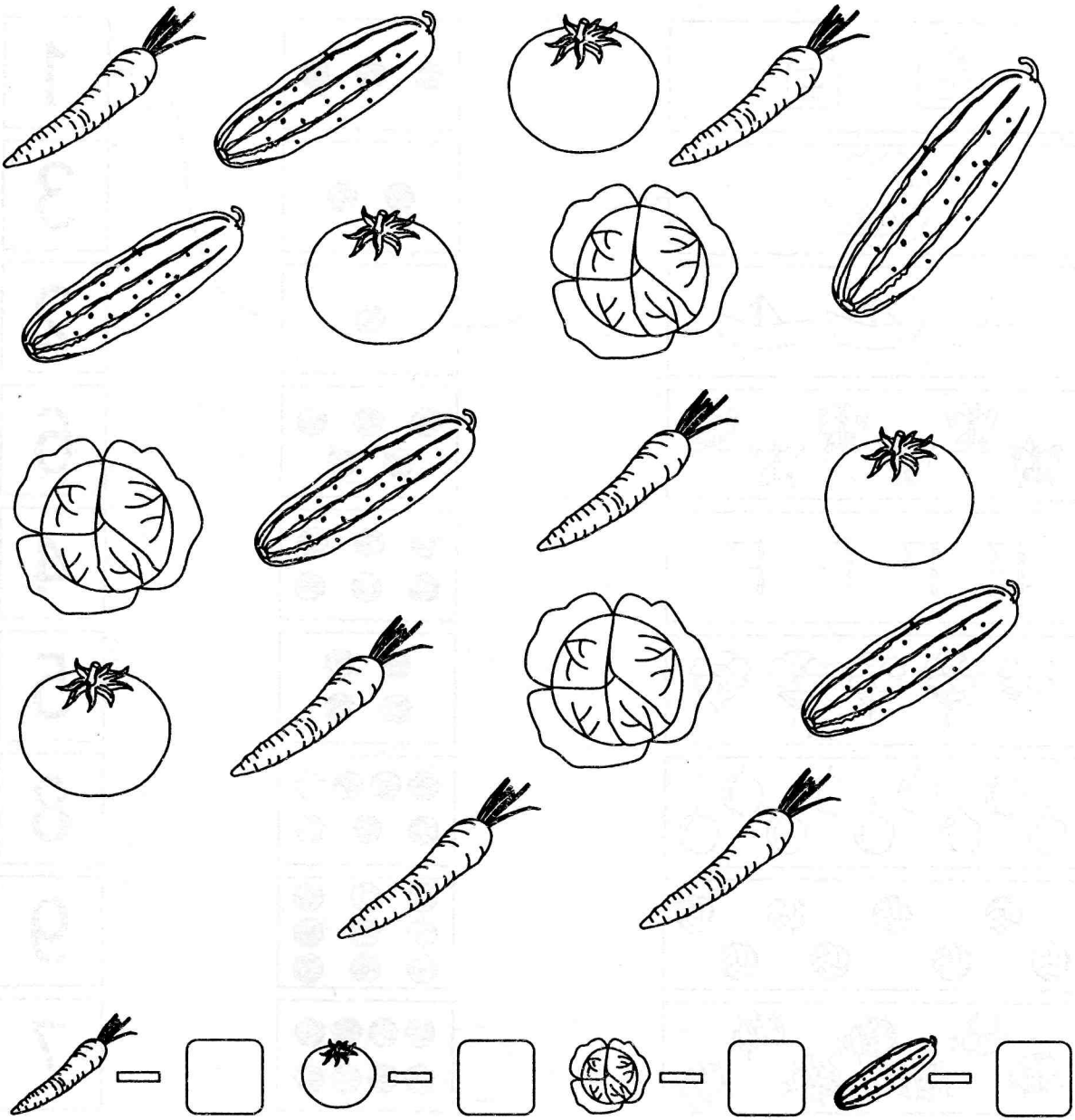

Серия «Математика»
Счет

ИП Бурдина С. В.
ОГРН 304434534600162
Адрес производства:
610011, Россия, г. Киров, ул. Ключевая, д. 37/2
Т/ф (8332) 55-90-40, 55-87-61, 55-89-61
E-mail: vesna_d@mail.ru www: vesnadesign.com

Тираж 5000 экз. Заказ № 802. Арт. Д-765

Цена: 12.00 руб. (шт)